El tren de los números

8

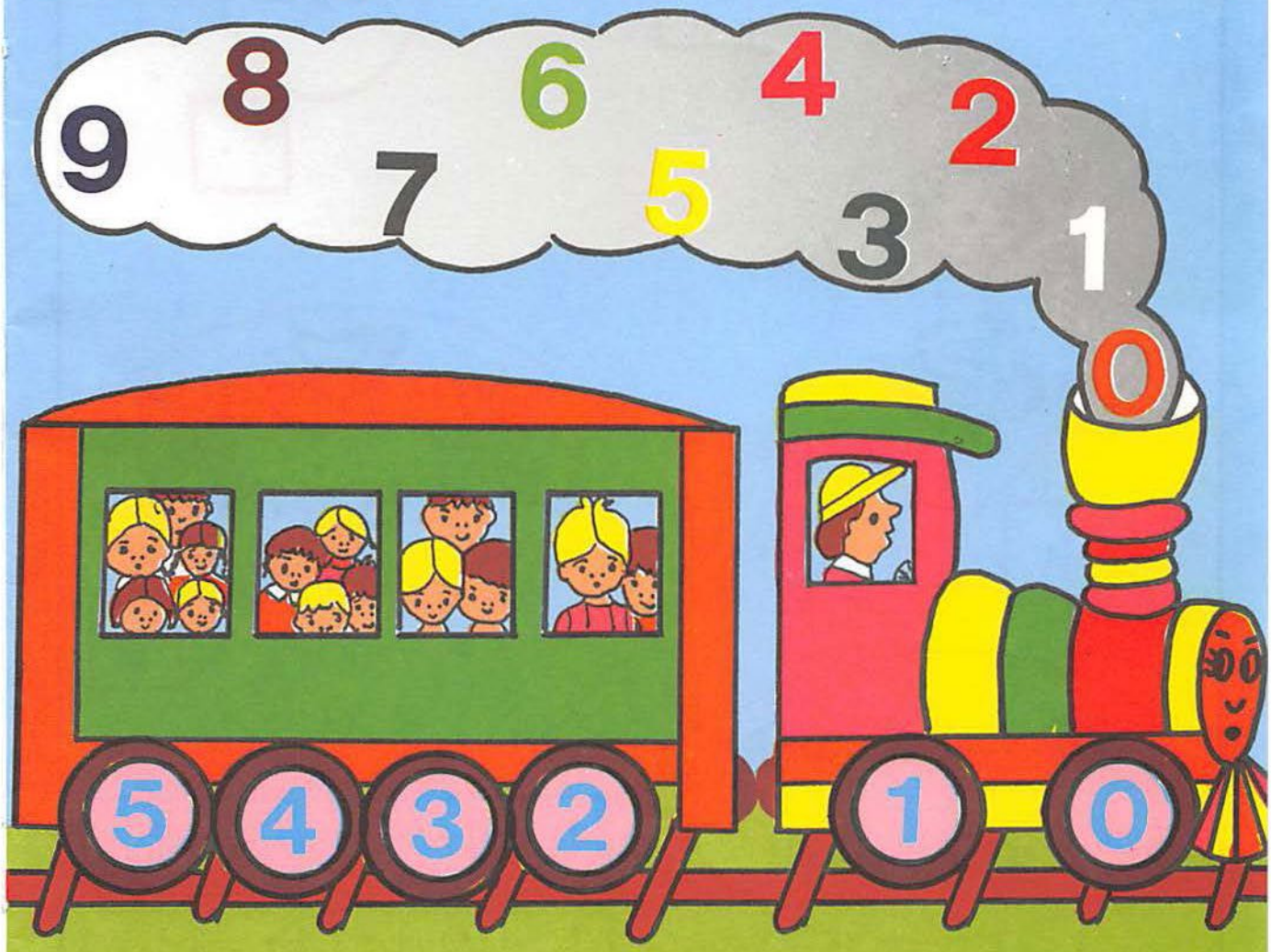

EDITORIAL LAMELA

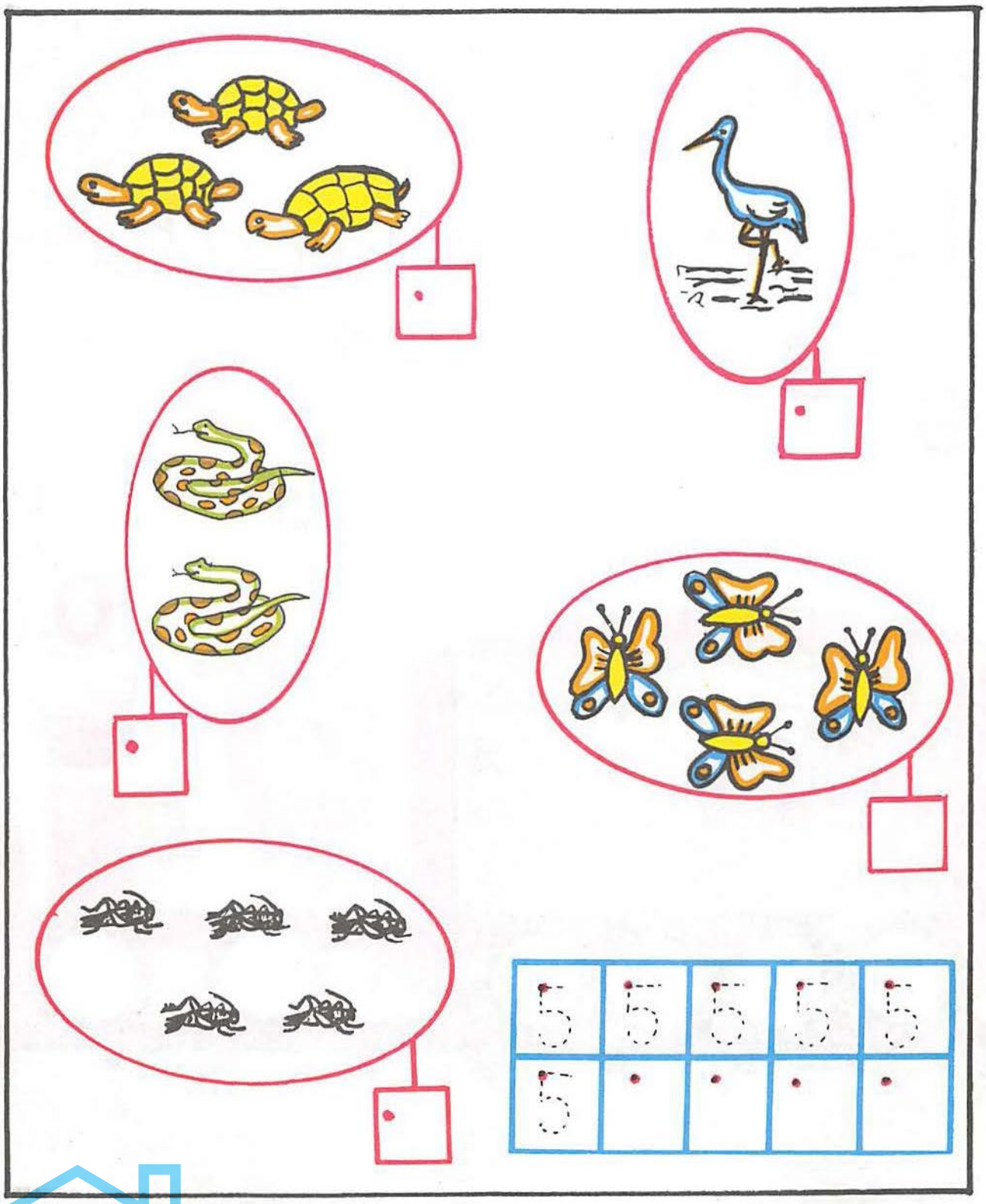

2 Repaso. Escribe en cada etiqueta el número que corresponda.

LAMELA
CONTIGO EN CASA
LIBRE DISTRIBUCIÓN DURANTE EL CONFINAMIENTO
PROHIBIDA SU COMERCIALIZACIÓN Y VENTA

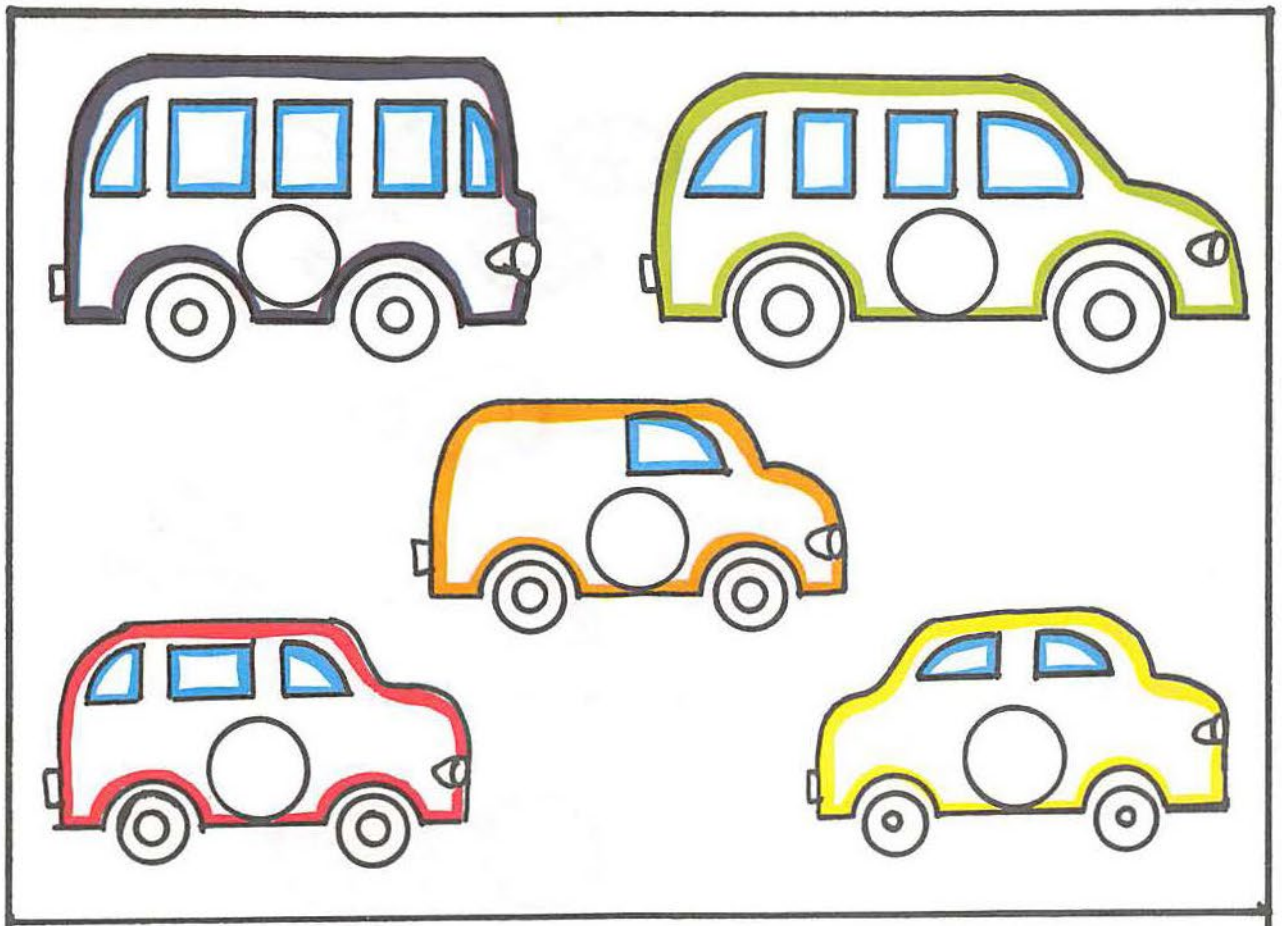

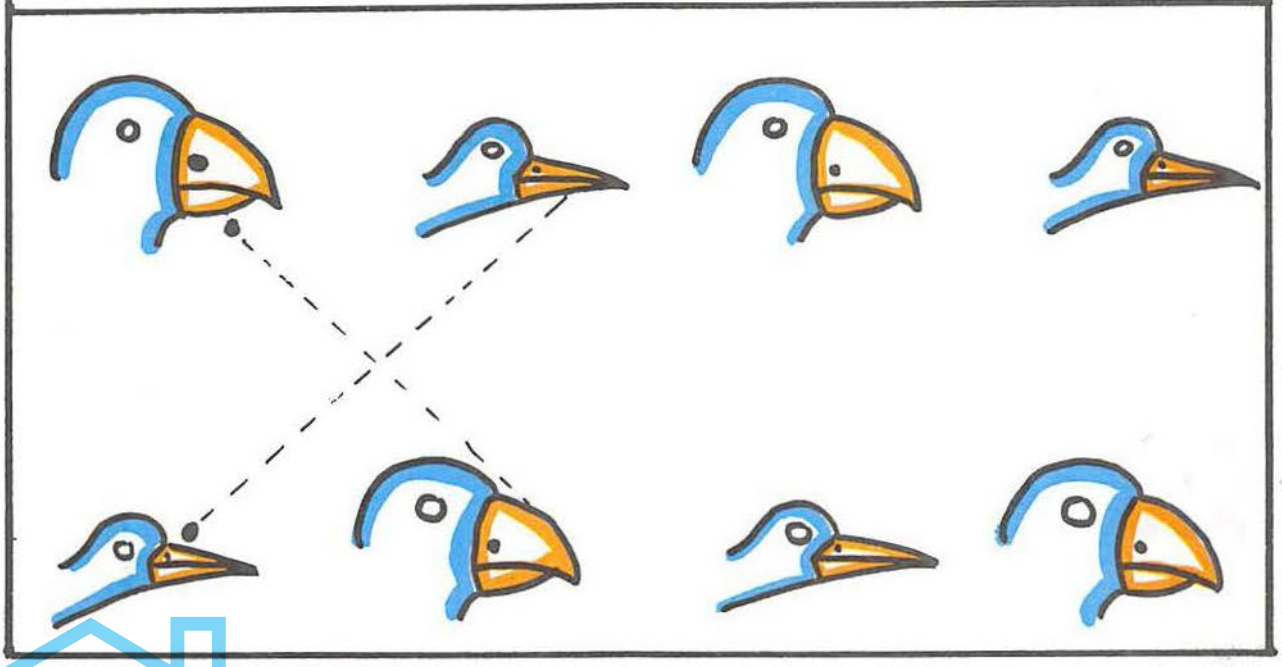

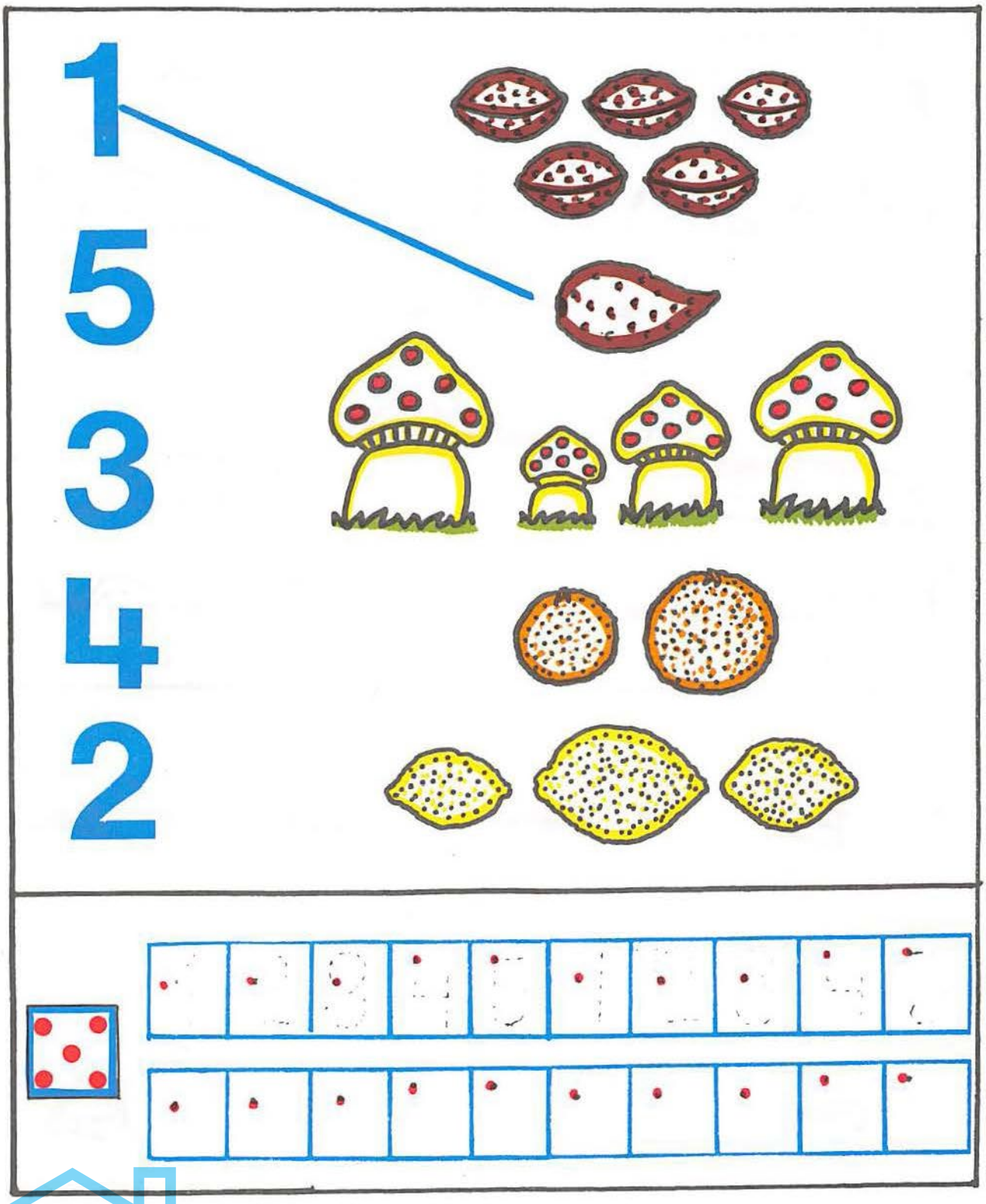

Anota en el círculo el número de ventanillas que tiene cada coche.
Une con un línea roja los picos gruesos y con una azul los picos delgados.

LAMELA
CONTIGO EN CASA
LIBRE DISTRIBUCIÓN DURANTE EL CONFINAMIENTO
PROHIBIDA SU COMERCIALIZACIÓN Y VENTA

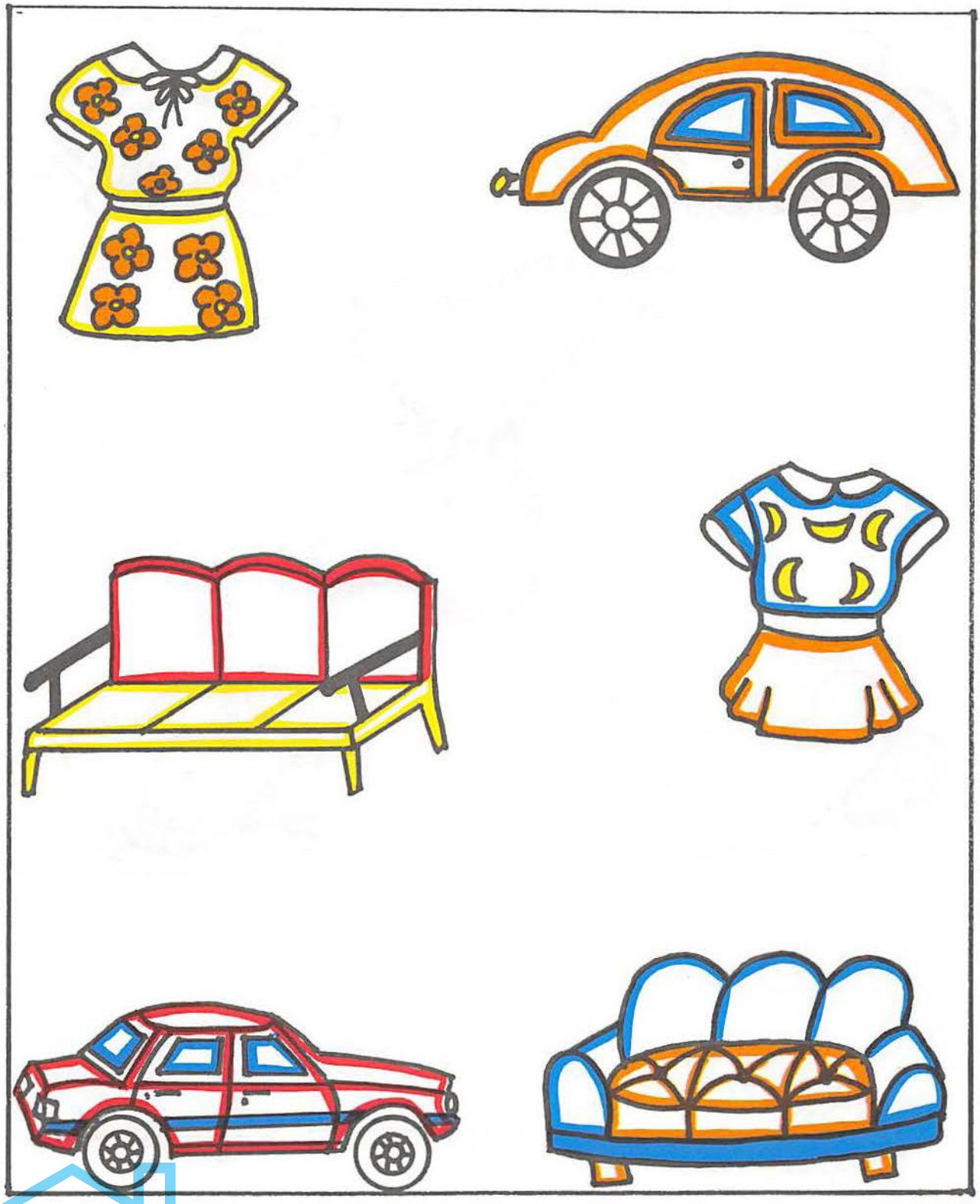

Repaso. Une el número con la cantidad. Colorea.
Marca y escribe del uno al cinco.

LAMELA
CONTIGO EN CASA
LIBRE DISTRIBUCIÓN DURANTE EL CONFINAMIENTO
PROHIBIDA SU COMERCIALIZACIÓN Y VENTA

Une las cosas semejantes (parecidas). Colorea.

LAMELA
CONTIGO EN CASA
LIBRE DISTRIBUCIÓN DURANTE EL CONFINAMIENTO
PROHIBIDA SU COMERCIALIZACIÓN Y VENTA

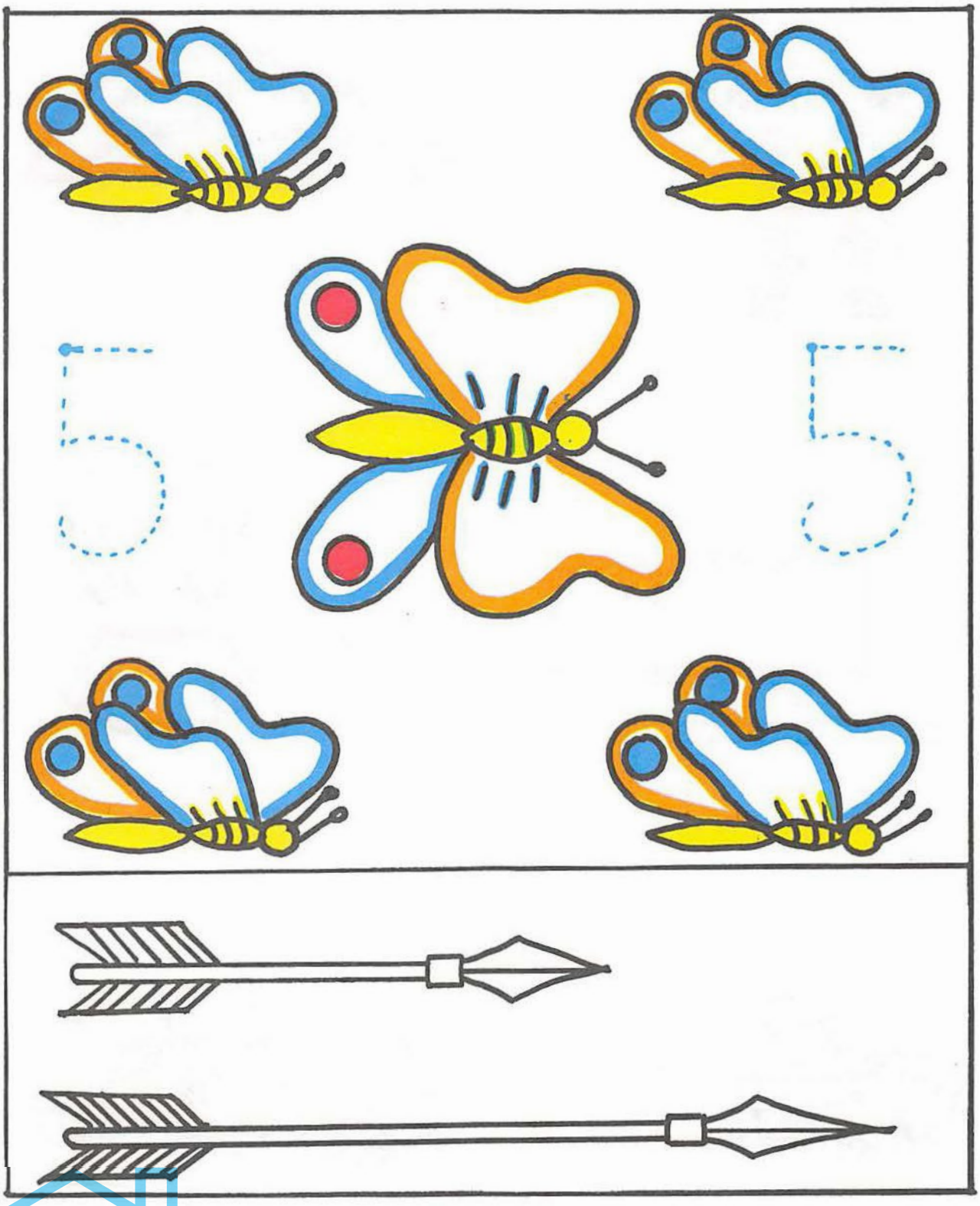

Rodea la mariposa del centro. Colorea.
Marca el número cinco empezando en el punto.
La flecha larga es azul y la corta roja.

LAMELA
CONTIGO EN CASA
LIBRE DISTRIBUCIÓN DURANTE EL CONFINAMIENTO
PROHIBIDA SU COMERCIALIZACIÓN Y VENTA

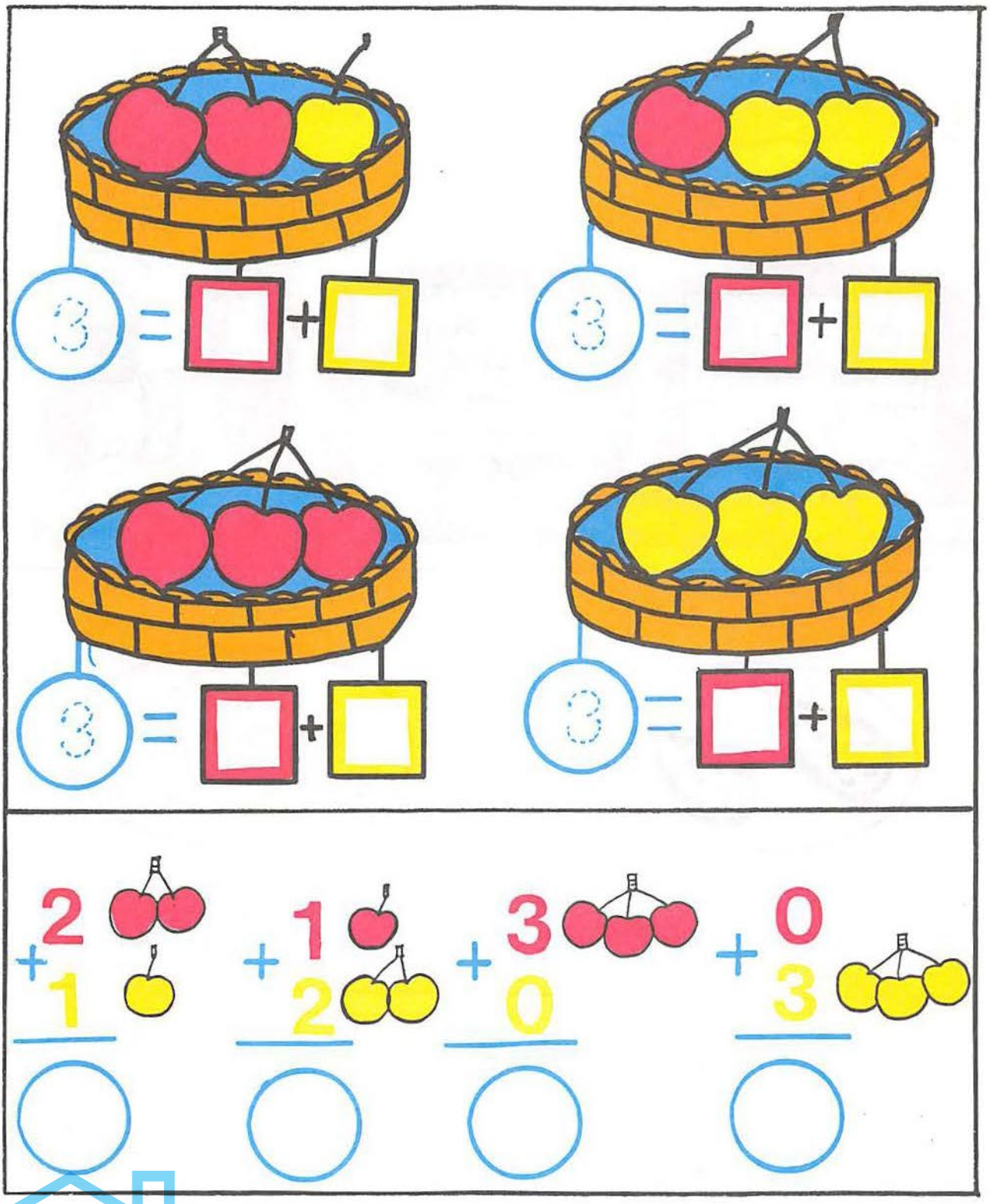

Marca en el círculo el número de cerezas que tiene el cesto. Cuenta las rojas y anota el número en el cuadro rojo y las amarillas en el cuadro amarillo. Si no hay ninguna, pon cero. Suma.

LAMELA
CONTIGO EN CASA
LIBRE DISTRIBUCIÓN DURANTE EL CONFINAMIENTO
PROHIBIDA SU COMERCIALIZACIÓN Y VENTA

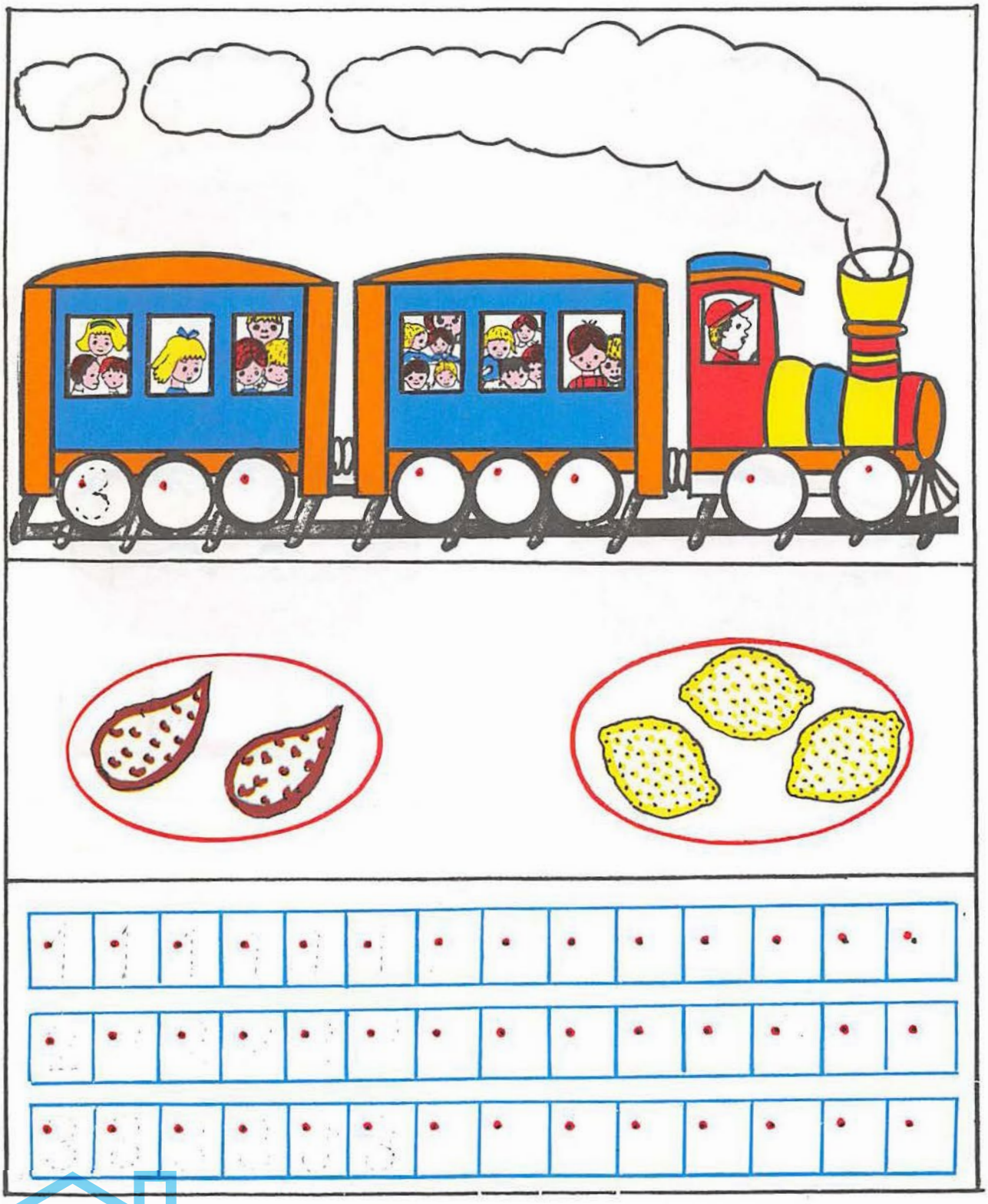

8 Anota en las ruedas el número de niños que hay en la ventana que tiene encima. Colorea.
Tacha el conjunto que tiene más frutas.
Sigue la serie.

LAMELA
CONTIGO EN CASA
LIBRE DISTRIBUCIÓN DURANTE EL CONFINAMIENTO
PROHIBIDA SU COMERCIALIZACIÓN Y VENTA

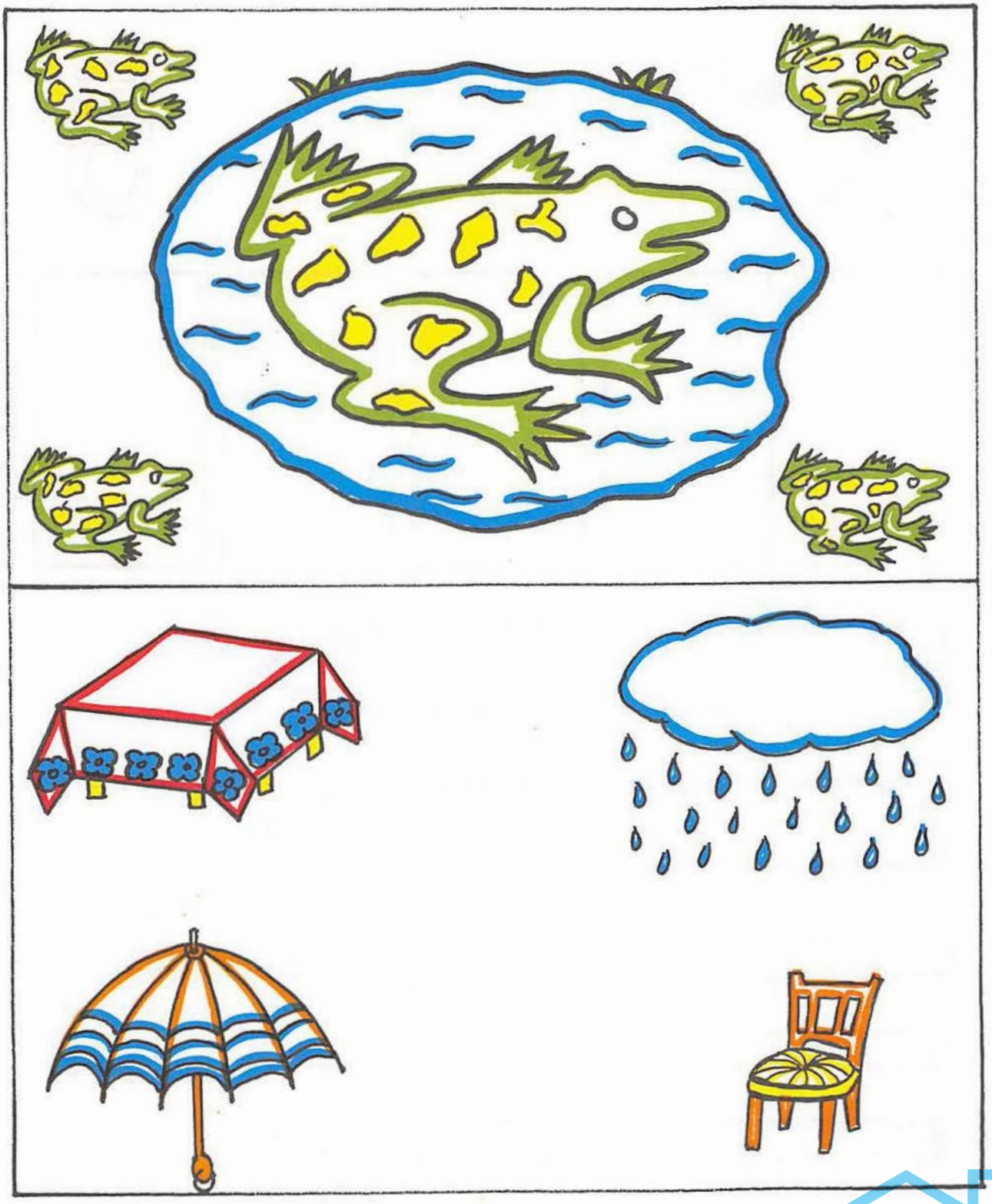

Colorea la rana que está dentro del lago y tacha las que están fuera.
Une con una línea lo que tenga relación.

LAMELA
CONTIGO EN CASA
LIBRE DISTRIBUCIÓN DURANTE EL CONFINAMIENTO
PROHIBIDA SU COMERCIALIZACIÓN Y VENTA

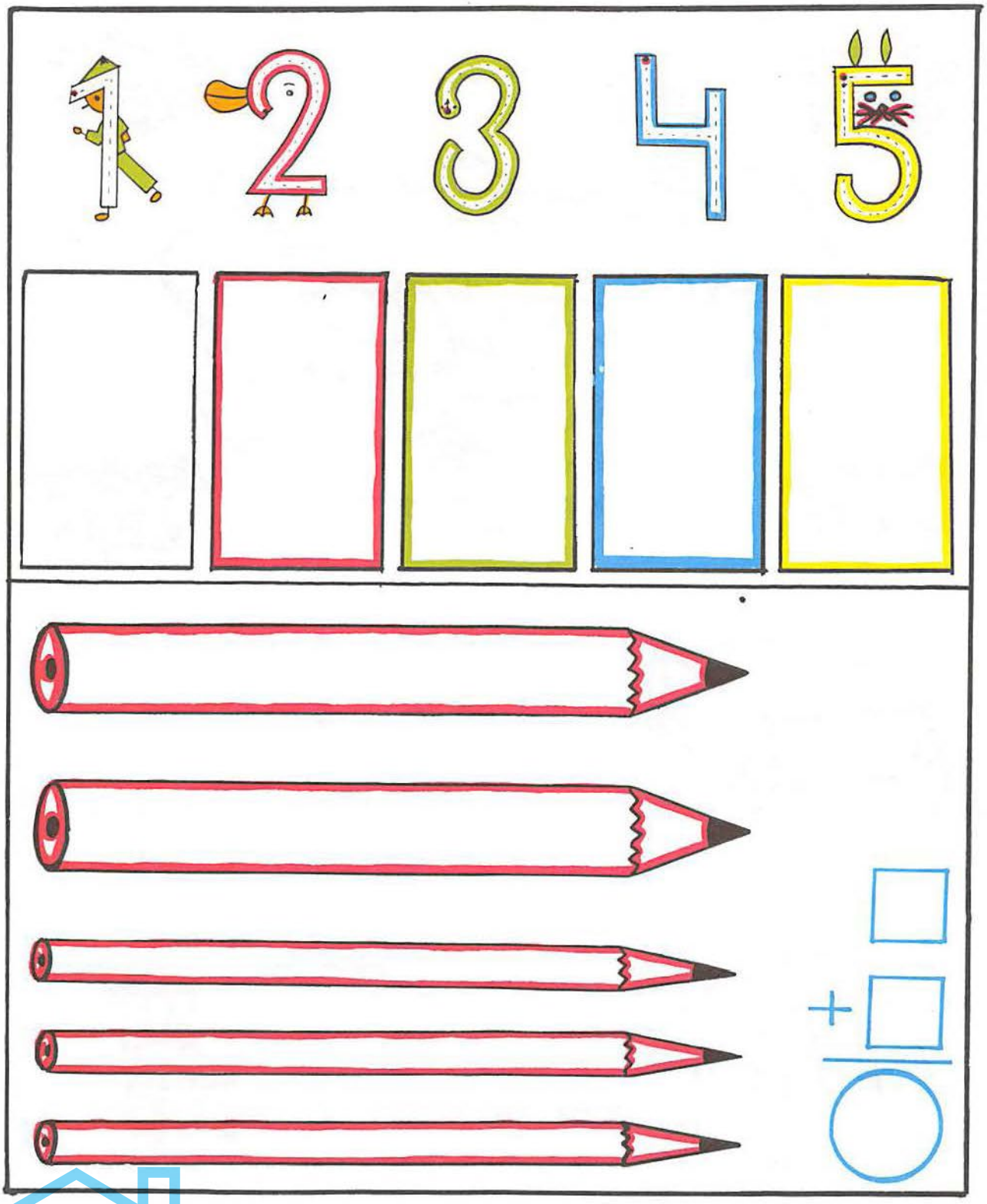

10 Pega en cada cuadro tantos trocitos de papel charol como te indica el número que tiene encima. Anota en el cuadro de arriba el número de lapiceros gruesos, en el de abajo el número de lapiceros delgados y en el círculo, el numero total de lapiceros.

LAMELA
CONTIGO EN CASA
LIBRE DISTRIBUCIÓN DURANTE EL CONFINAMIENTO
PROHIBIDA SU COMERCIALIZACIÓN Y VENTA

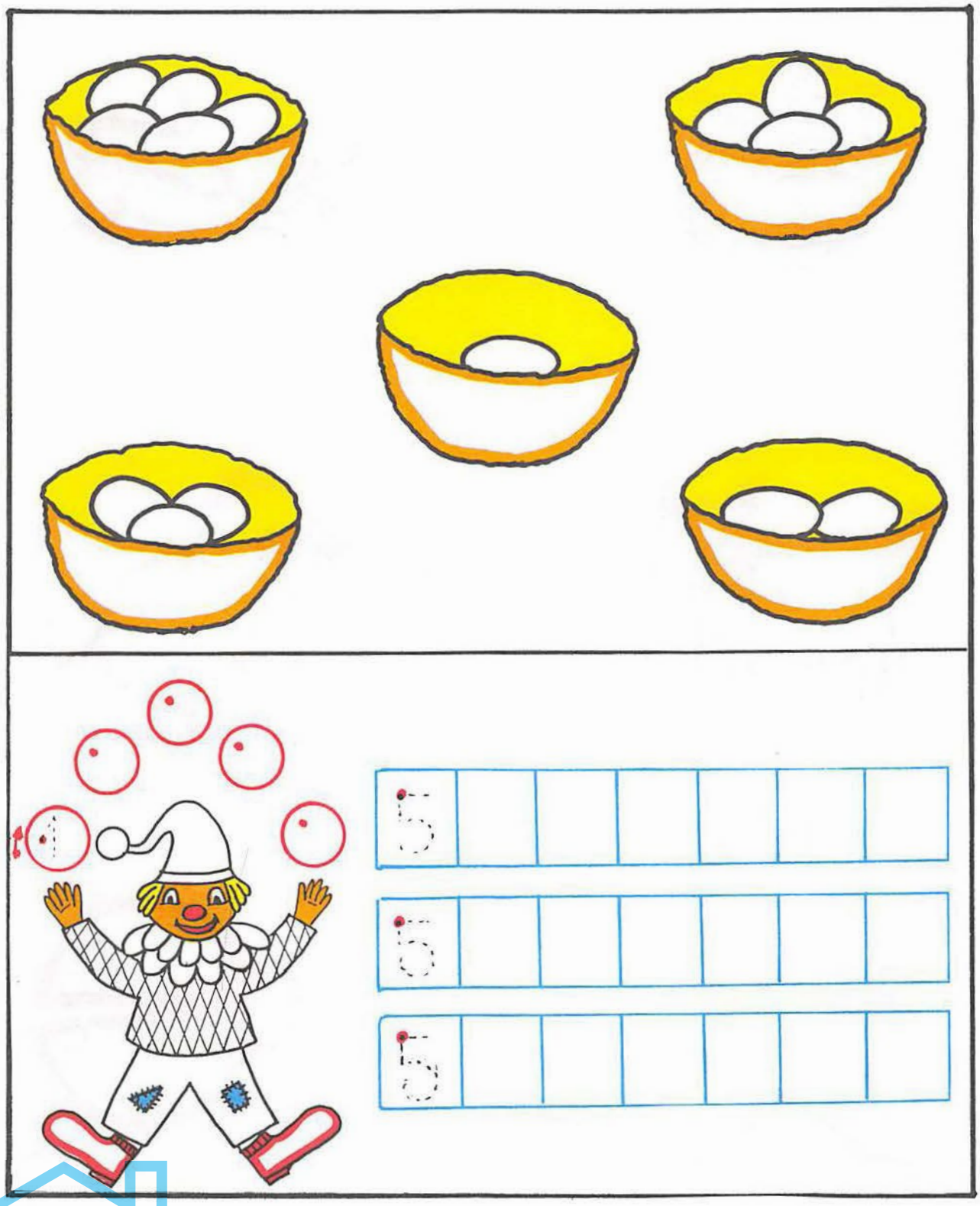

Anota en cada nido el número de huevos que hay y tacha el que tiene menos.
Numera las bolas empezando en el punto.
Escribe el número cinco. Colorea.

LAMELA
CONTIGO EN CASA
LIBRE DISTRIBUCIÓN DURANTE EL CONFINAMIENTO
PROHIBIDA SU COMERCIALIZACIÓN Y VENTA

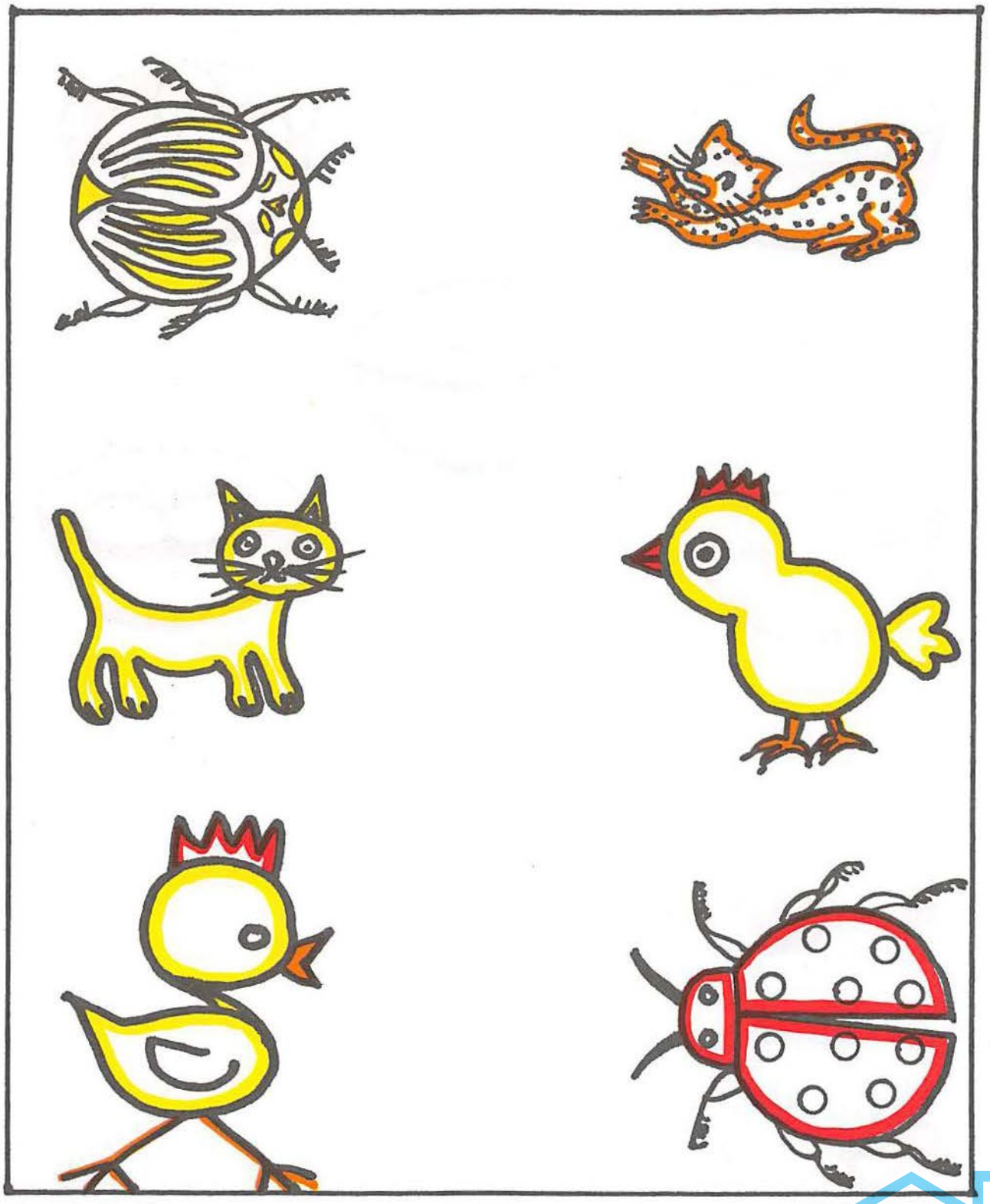

Une con una línea las cosas semejantes (parecidas). Colorea.

LAMELA
CONTIGO EN CASA
LIBRE DISTRIBUCIÓN DURANTE EL CONFINAMIENTO
PROHIBIDA SU COMERCIALIZACIÓN Y VENTA

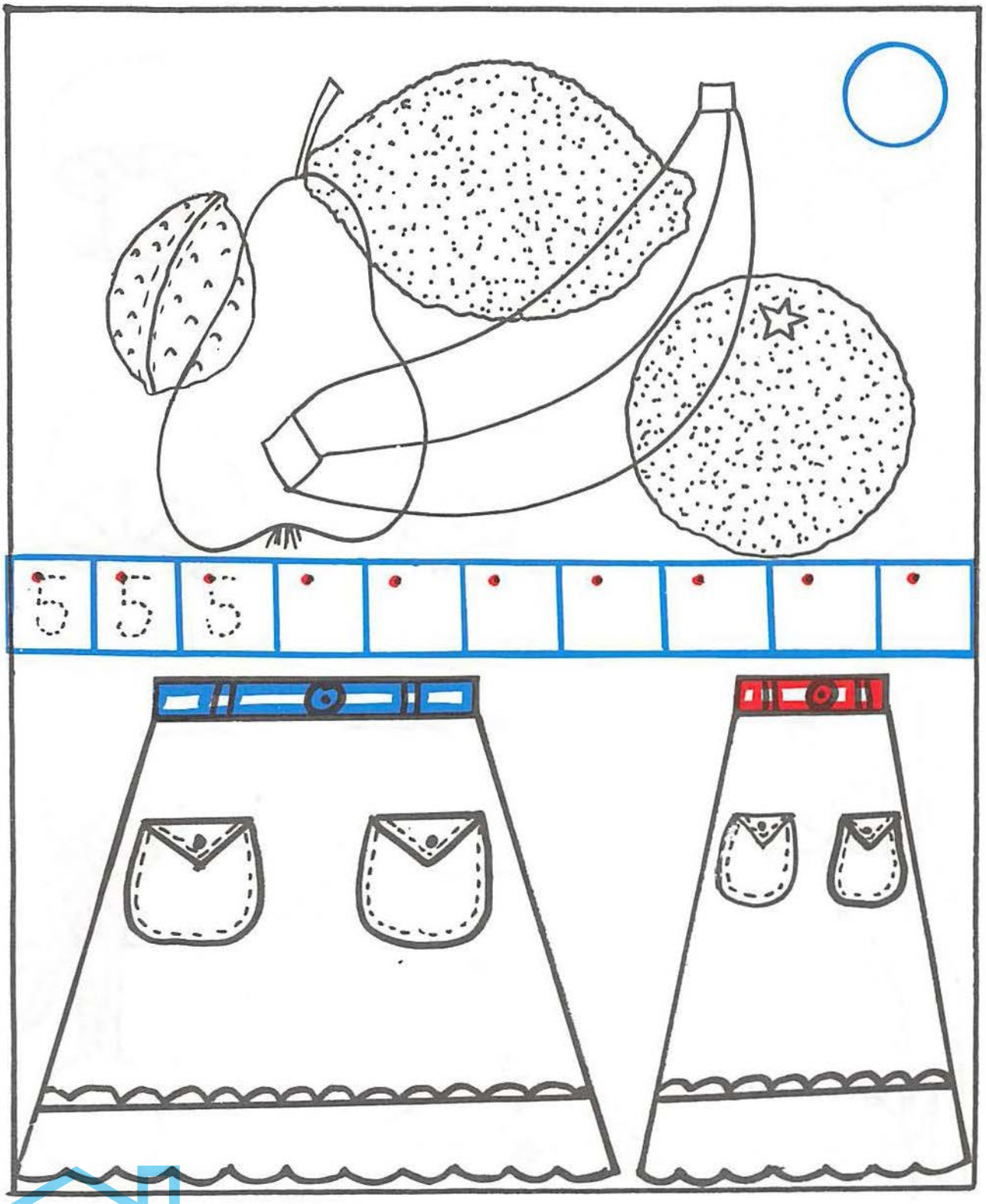

En este montón hay varias frutas, marca cada una de su color.
Cuéntalas y anota su número en el círculo. Sigue la serie.
La falda ancha es anaranjada y la estrecha amarilla.

LAMELA
CONTIGO EN CASA
LIBRE DISTRIBUCIÓN DURANTE EL CONFINAMIENTO
PROHIBIDA SU COMERCIALIZACIÓN Y VENTA

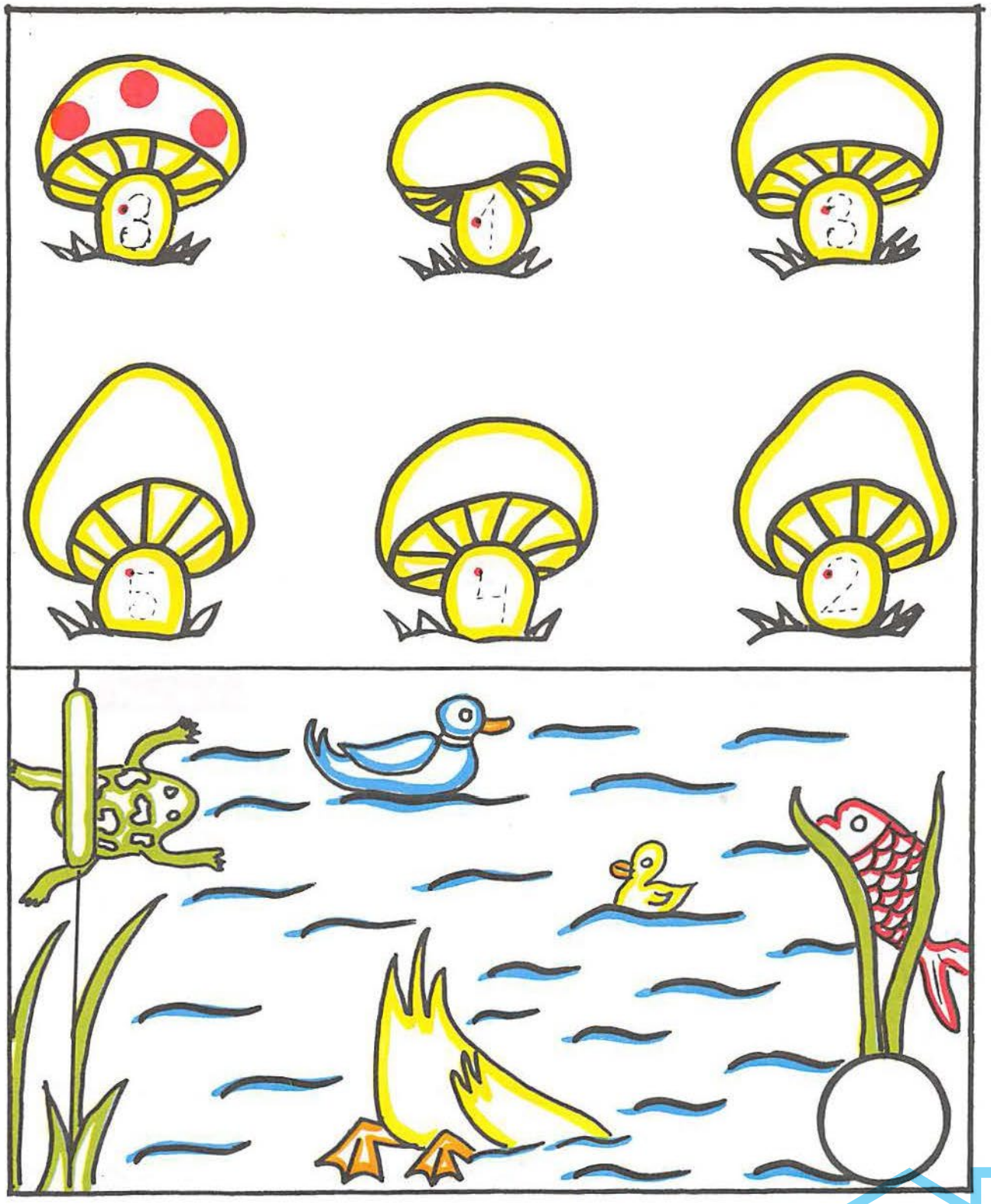

Dibuja en cada seta tantos lunares como te indica el número que lleva en el pie.
¿Cuántos animales ves en el agua? Mira bien, algunos no se ven enteros.
Anota el número en el círculo.

LAMELA
CONTIGO EN CASA
LIBRE DISTRIBUCIÓN DURANTE EL CONFINAMIENTO
PROHIBIDA SU COMERCIALIZACIÓN Y VENTA

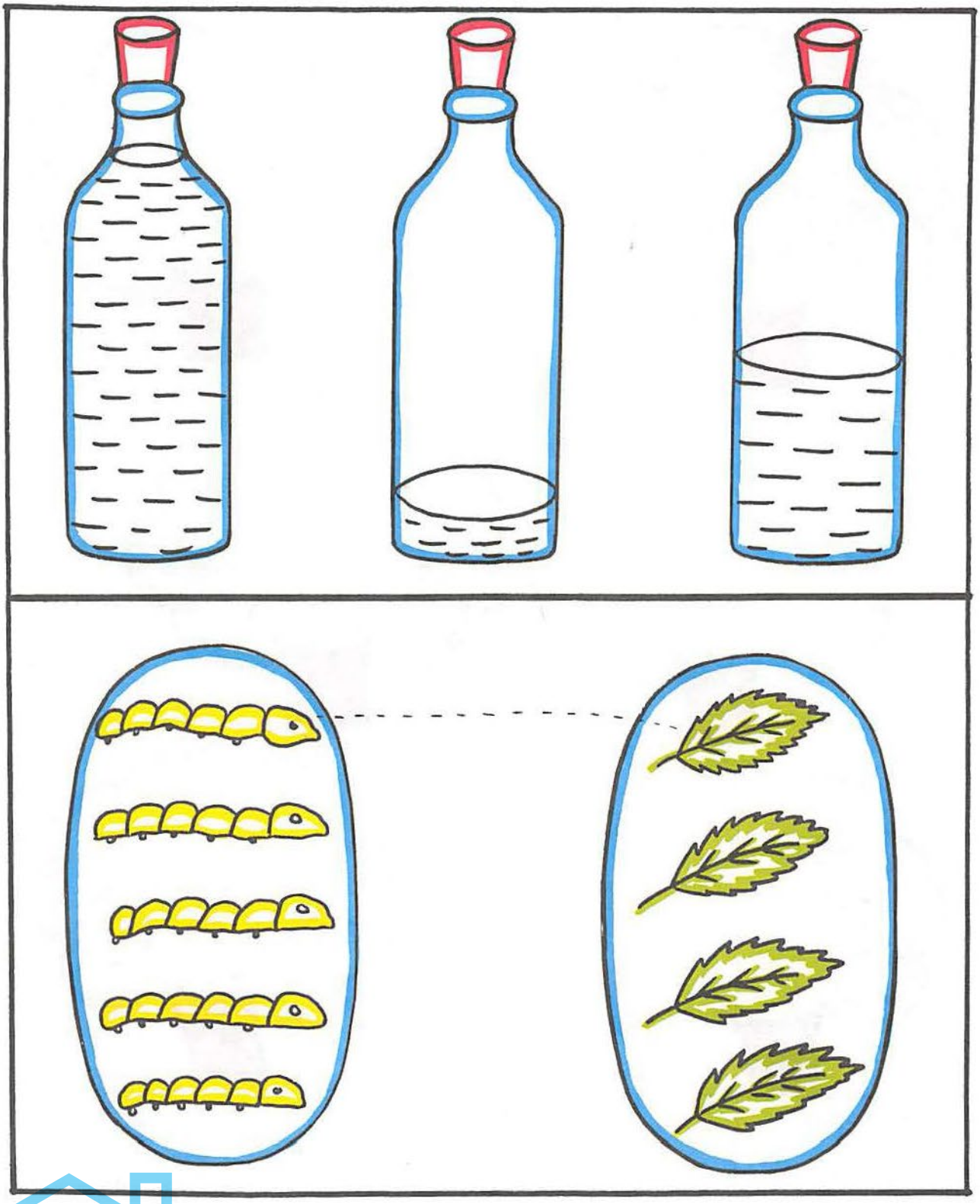

En la botella que tiene más, hay zumo de limón, en la que tiene menos, de naranja y en la otra, vino.
A cada gusano su hoja. ¿Tienen todos los gusanos hoja? ¿Por qué? Haz una cruz donde hay más.

LAMELA
CONTIGO EN CASA
LIBRE DISTRIBUCIÓN DURANTE EL CONFINAMIENTO
PROHIBIDA SU COMERCIALIZACIÓN Y VENTA

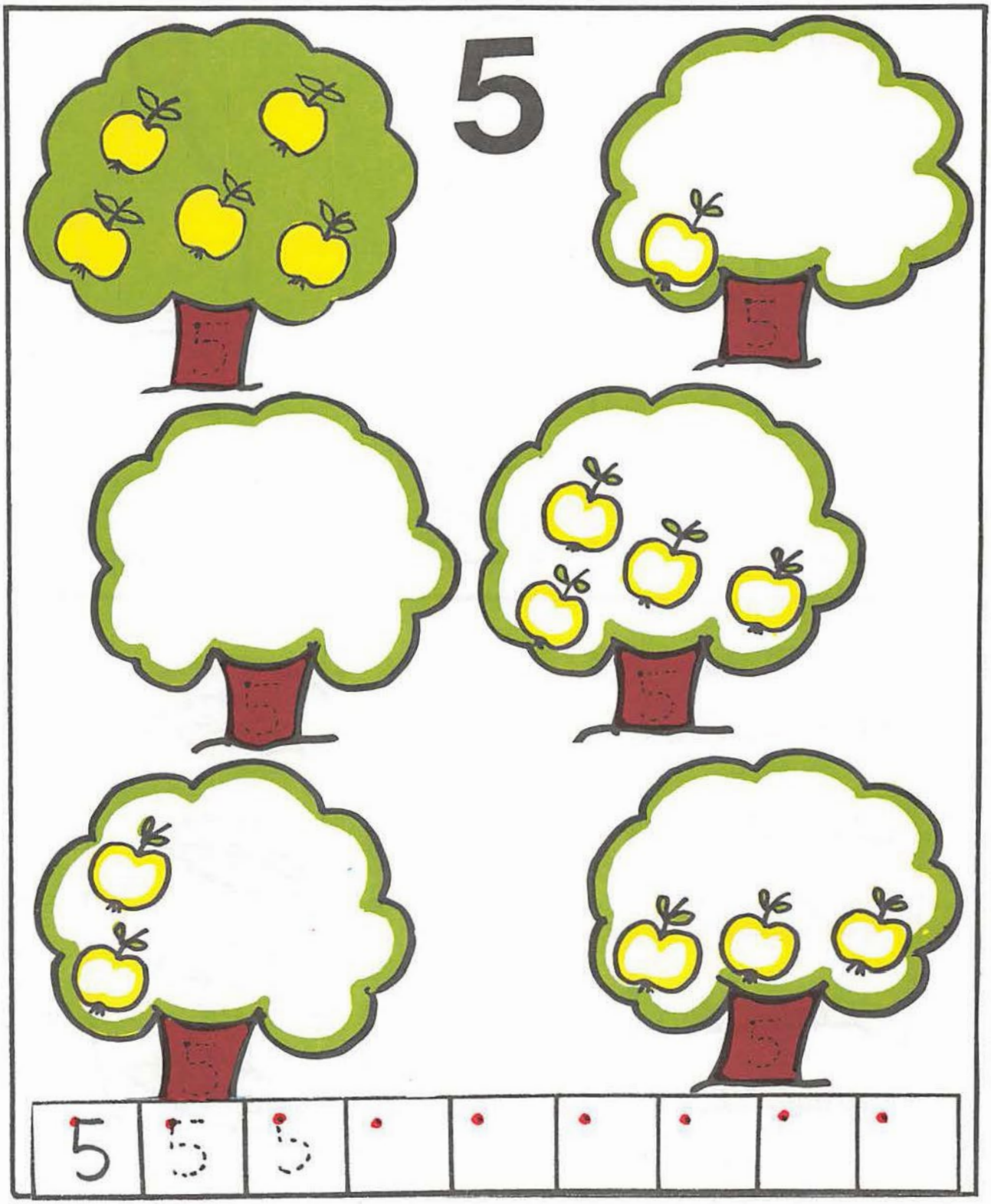

16

Todos los árboles tienen que tener cinco manzanas como el primero.
Dibuja las que faltan.
Marca y escribe el número cinco.

Teléfono de información sobre el método: 948. 645.516 / www.editorial-lamela.com
Departamento comercial y muestras: 941.894.955 / www.lamelalogistica.com