El tren de los números

11

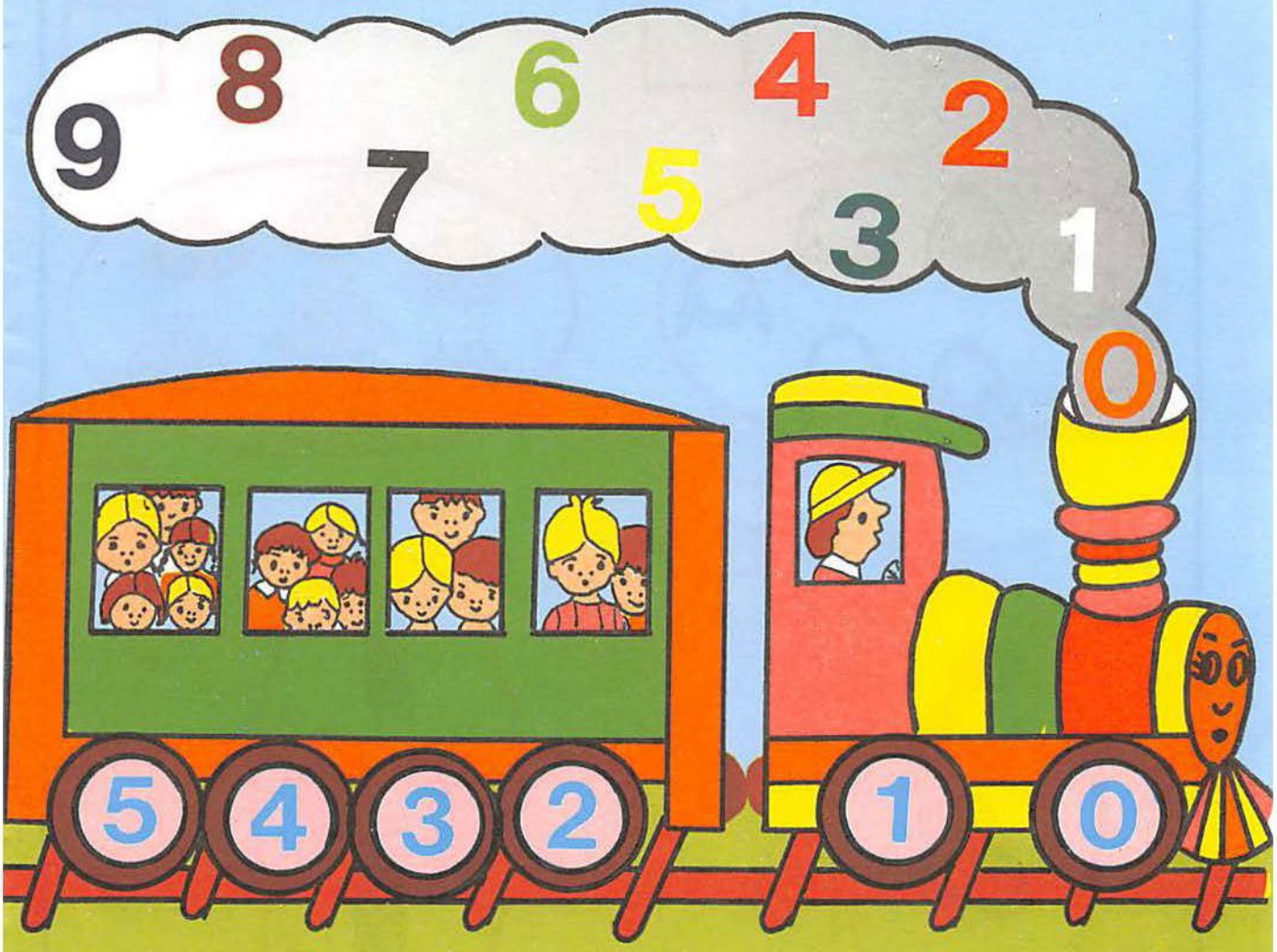

EDITORIAL LAMELA

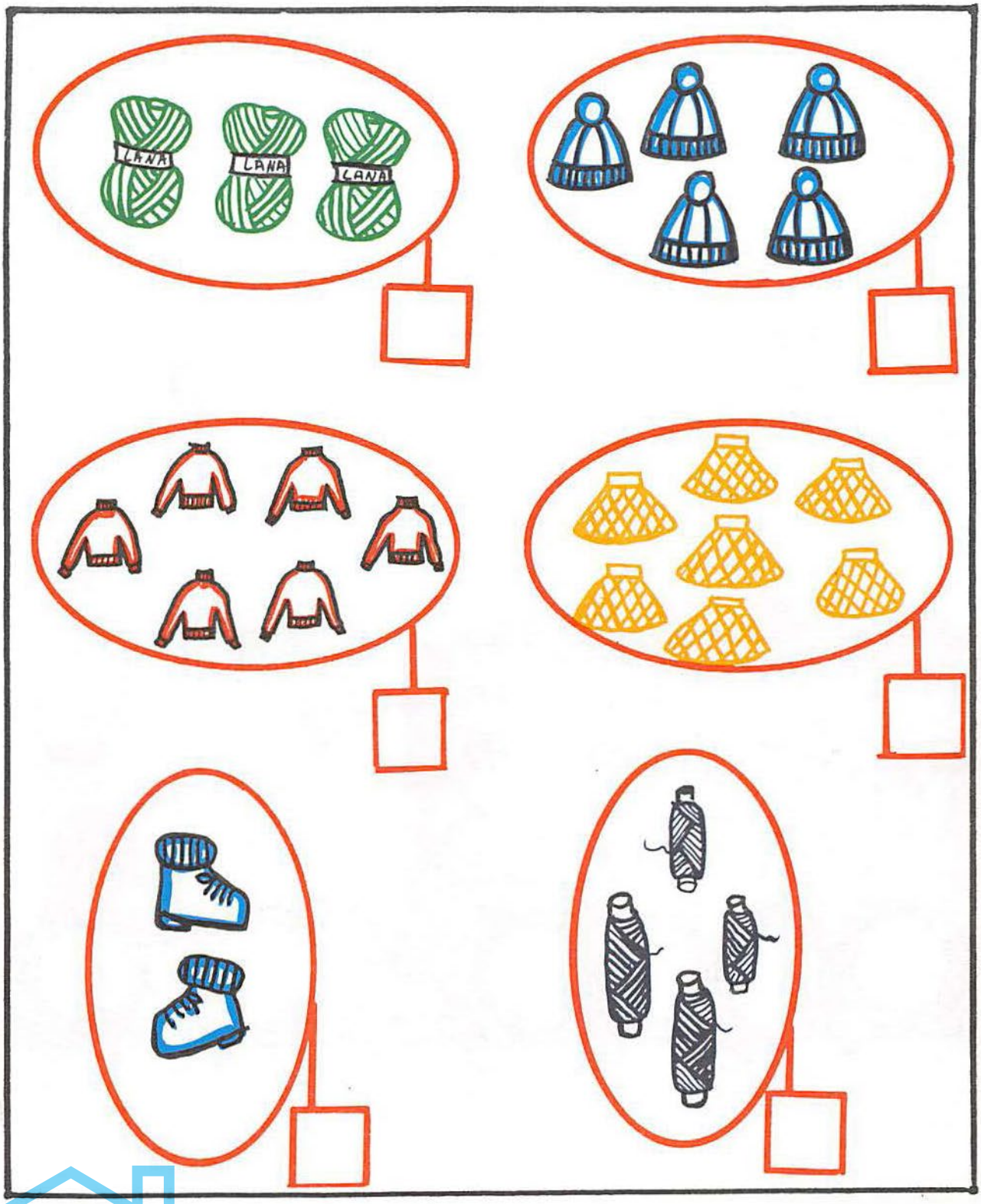

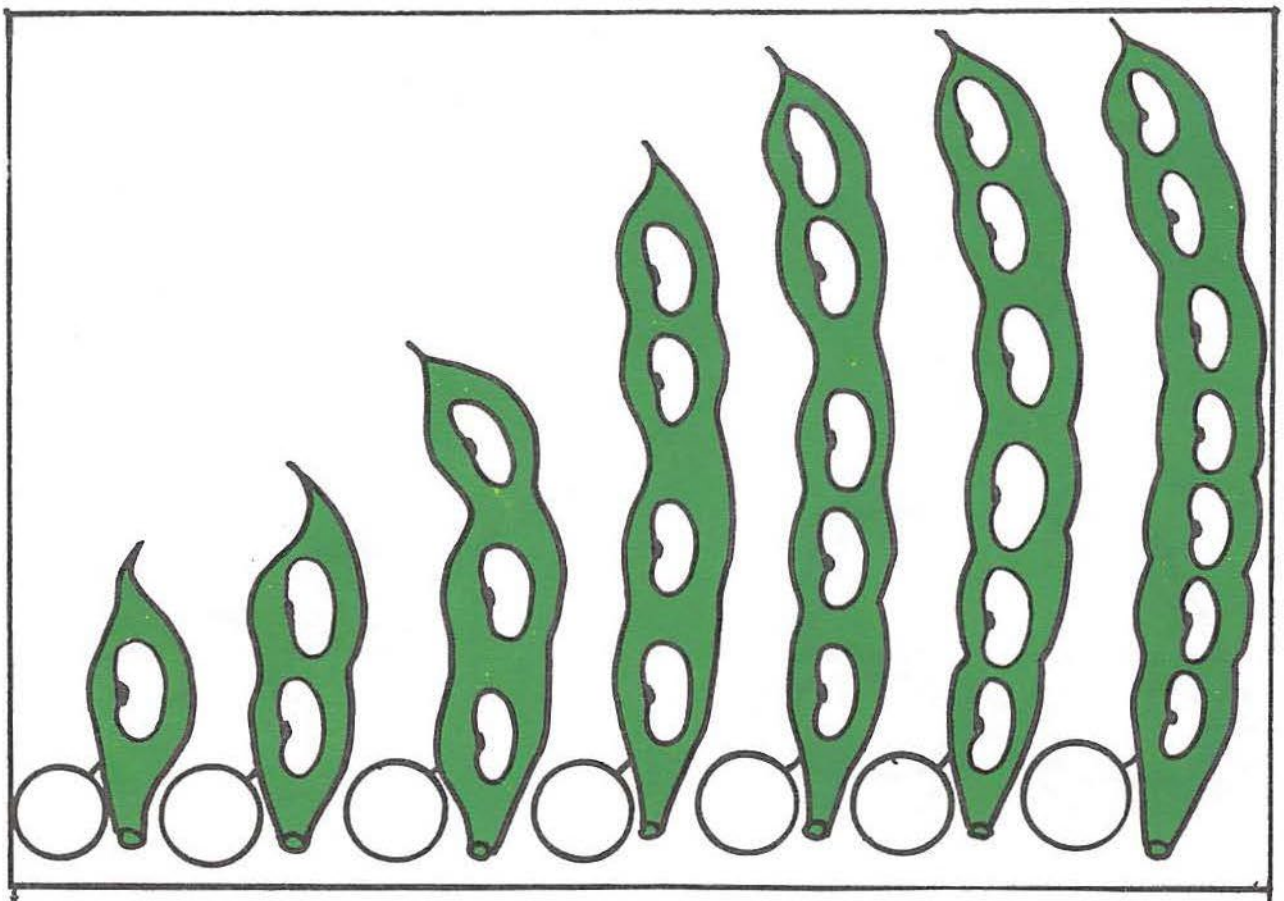

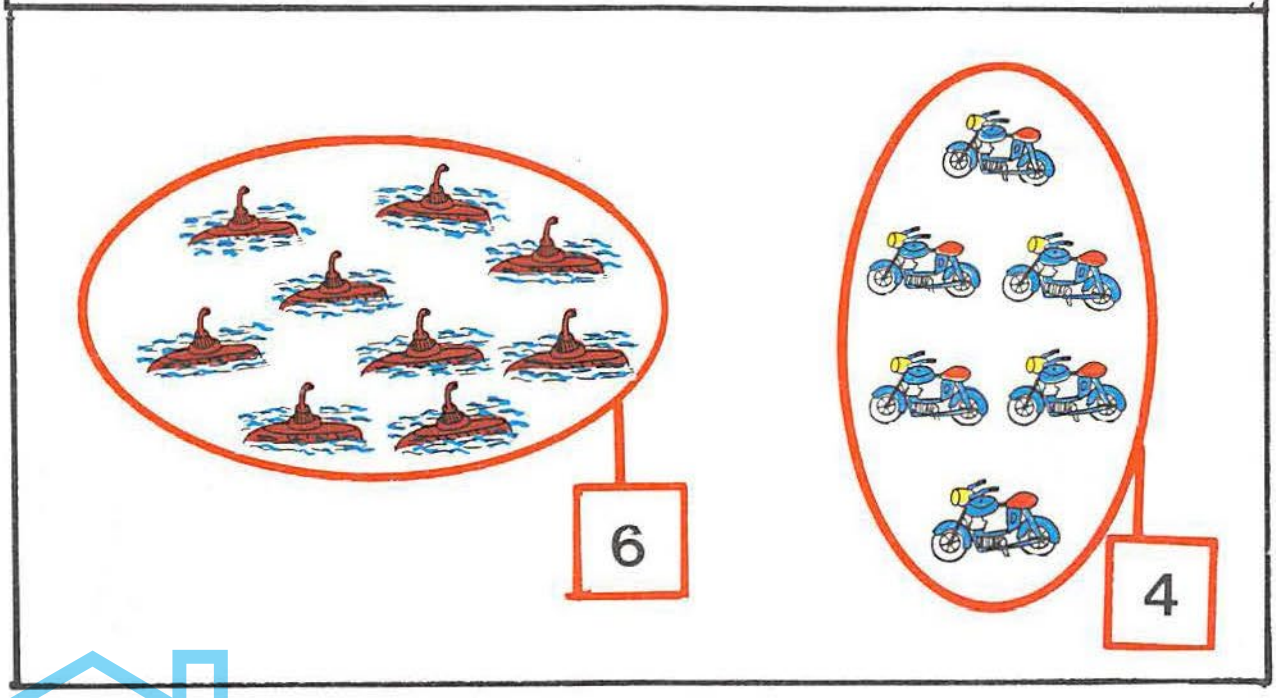

2 Repaso. Escribe en cada etiqueta el número que corresponda. Colorea.

LAMELA
CONTIGO EN CASA
LIBRE DISTRIBUCIÓN DURANTE EL CONFINAMIENTO
PROHIBIDA SU COMERCIALIZACIÓN Y VENTA

Anota en el círculo el número de alubias que tiene cada vaina. Empieza por la pequeña.

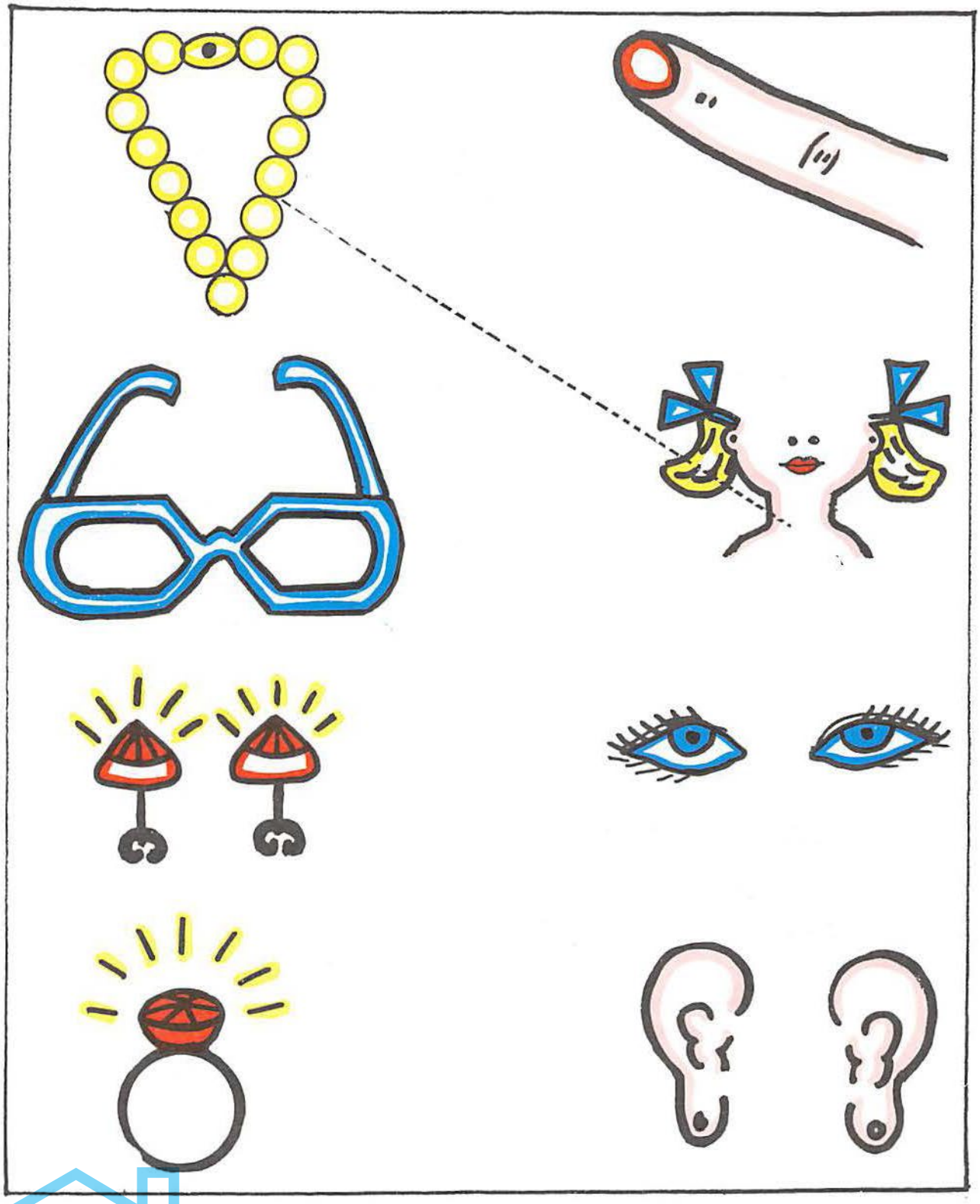

Tacha los elementos que sobran en cada conjunto.

LAMELA
CONTIGO EN CASA
LIBRE DISTRIBUCIÓN DURANTE EL CONFINAMIENTO
PROHIBIDA SU COMERCIALIZACIÓN Y VENTA

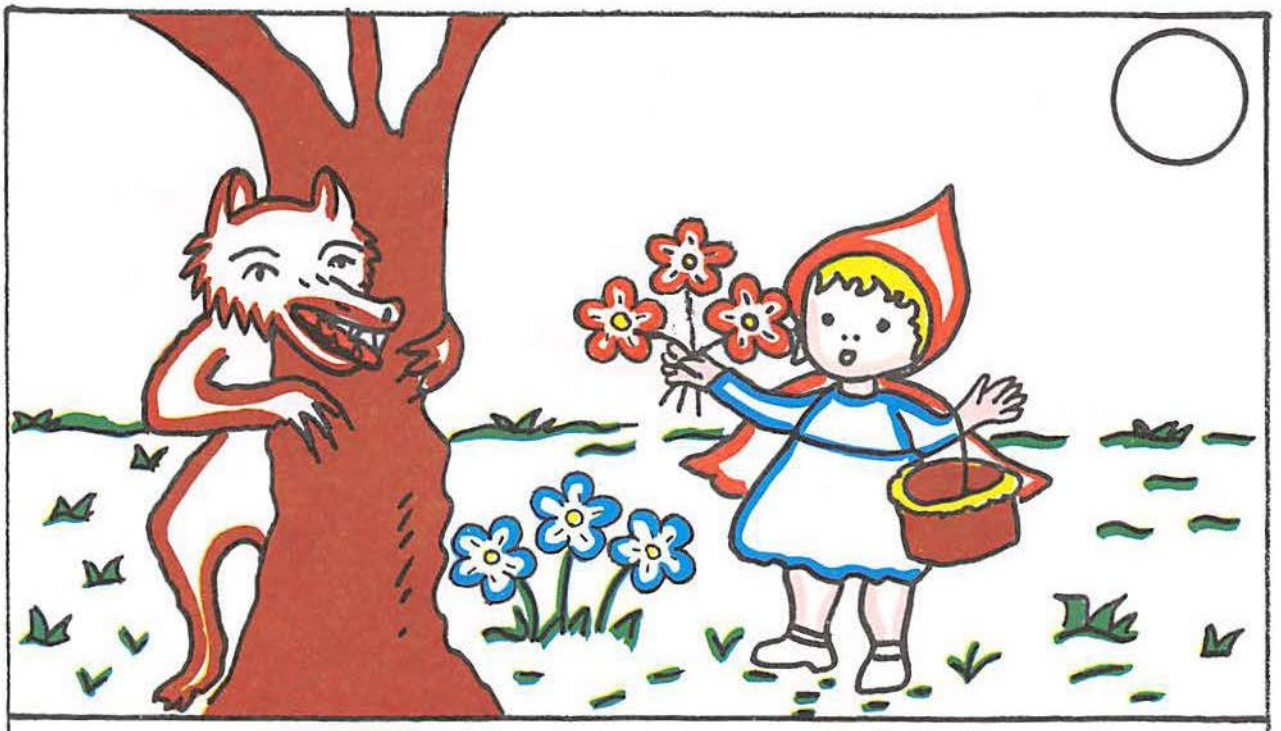

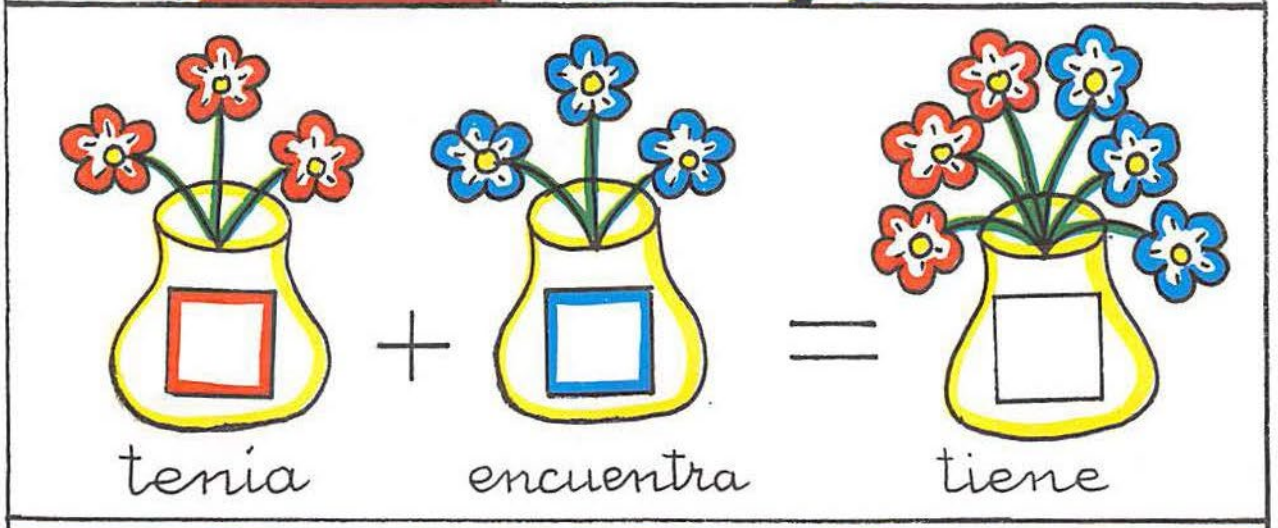

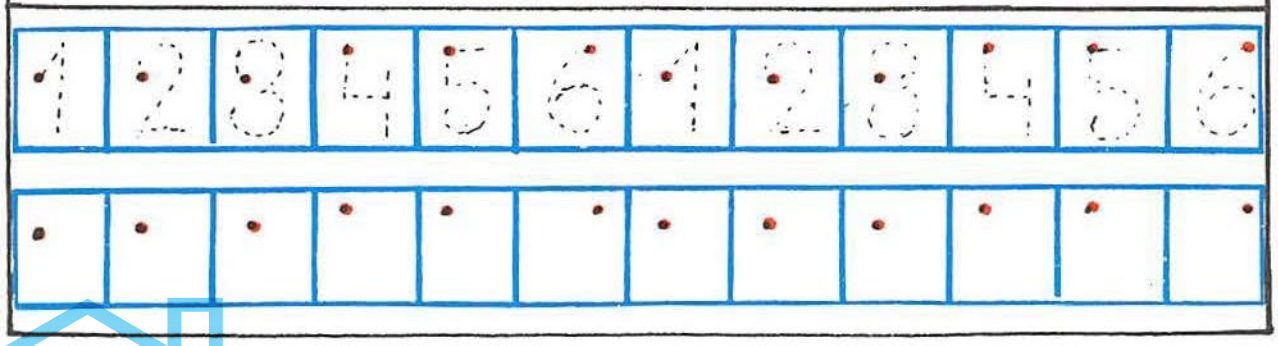

4 Sigue uniendo cada objeto con la parte del cuerpo donde debiera de ir. Colorea.

LAMELA
CONTIGO EN CASA
LIBRE DISTRIBUCIÓN DURANTE EL CONFINAMIENTO
PROHIBIDA SU COMERCIALIZACIÓN Y VENTA

Tacha el personaje que está detrás del árbol. Anota en el círculo el número de flores que ves.
Anota en cada etiqueta el número que corresponda.
Escribe del uno al seis.

LAMELA
CONTIGO EN CASA
LIBRE DISTRIBUCIÓN DURANTE EL CONFINAMIENTO
PROHIBIDA SU COMERCIALIZACIÓN Y VENTA

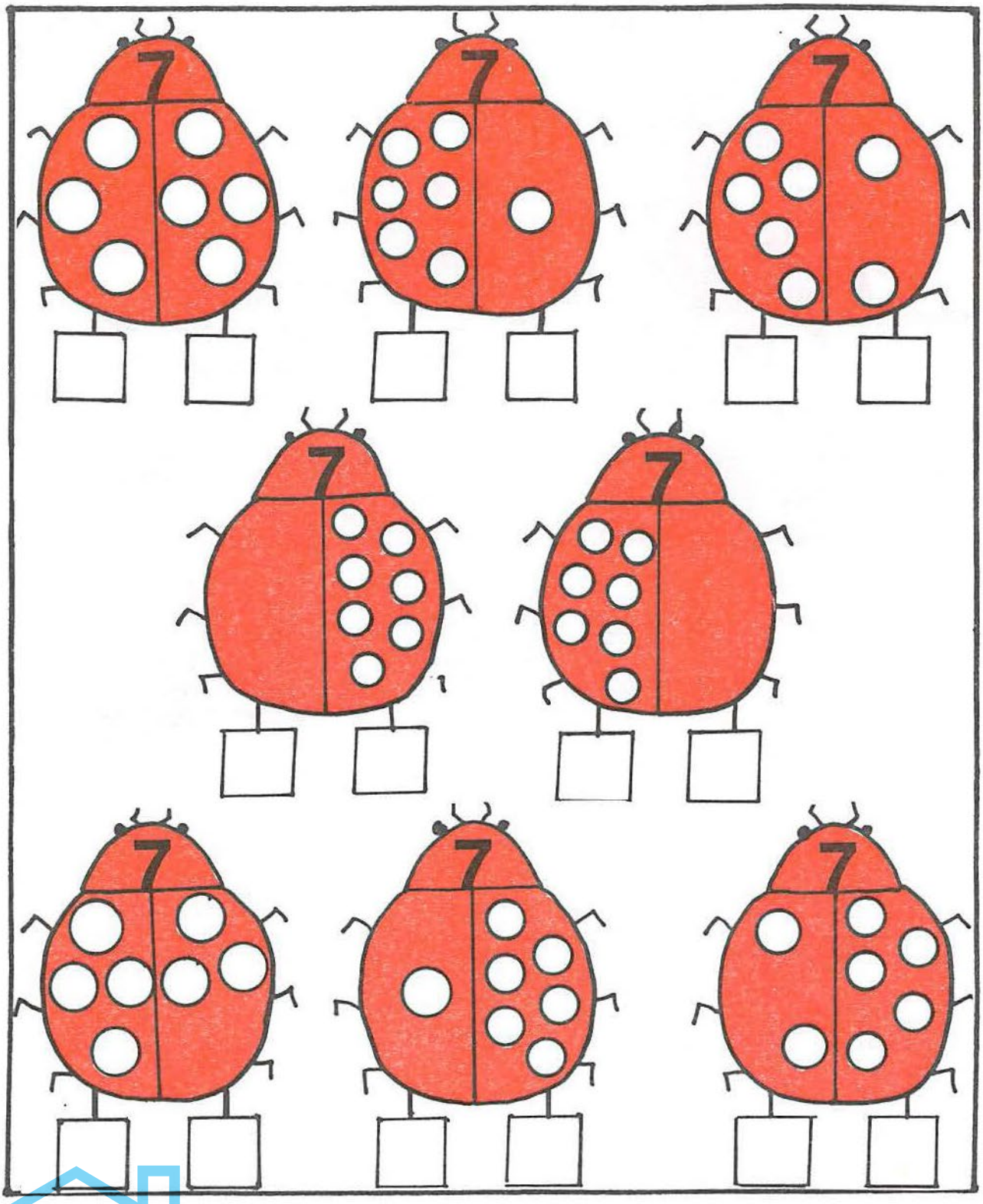

6 Anota en cada etiqueta el número de lunares que tiene encima, si no hay ninguno pon cero.

LAMELA
CONTIGO EN CASA
LIBRE DISTRIBUCIÓN DURANTE EL CONFINAMIENTO
PROHIBIDA SU COMERCIALIZACIÓN Y VENTA

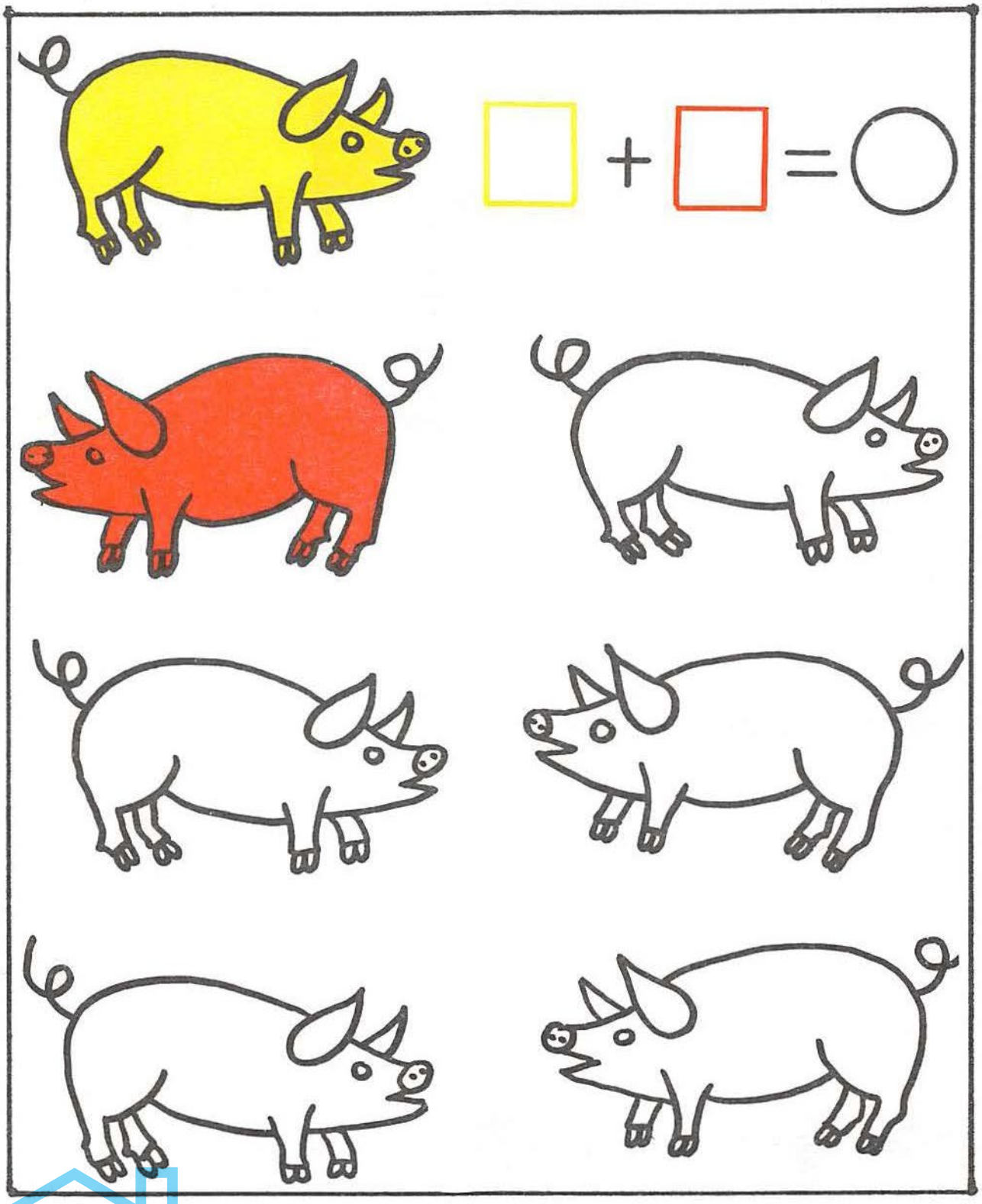

Los cerditos que miran hacia la derecha son amarillos, los que miran a la izquierda son rojos. ¿Cuántos hay amarillos? ¿Y rojos? ¿Cuántos hay en total?

LAMELA
CONTIGO EN CASA
LIBRE DISTRIBUCIÓN DURANTE EL CONFINAMIENTO
PROHIBIDA SU COMERCIALIZACIÓN Y VENTA

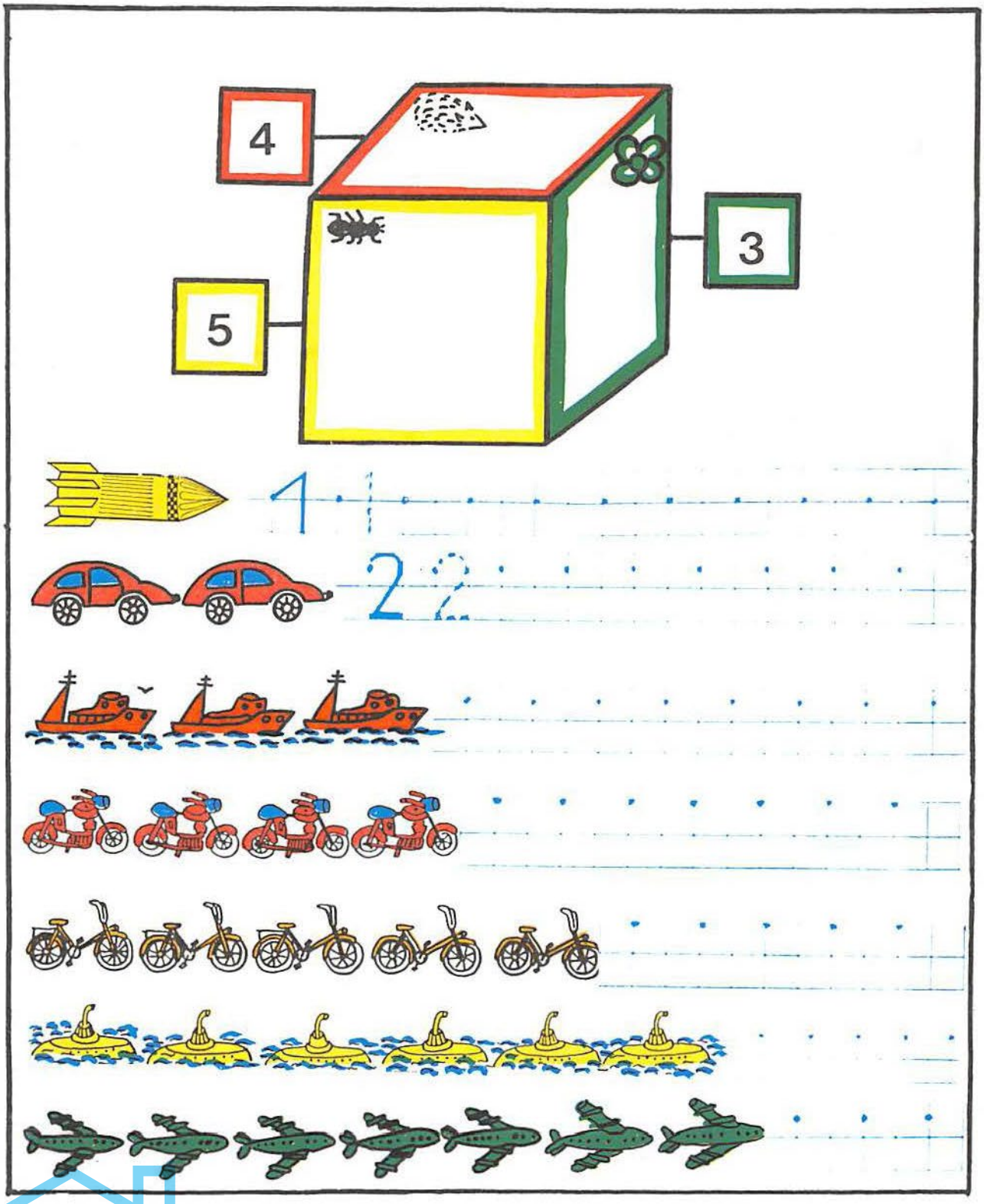

Completa.
Escribe el número que corresponda. Colorea.

LAMELA
CONTIGO EN CASA
LIBRE DISTRIBUCIÓN DURANTE EL CONFINAMIENTO
PROHIBIDA SU COMERCIALIZACIÓN Y VENTA

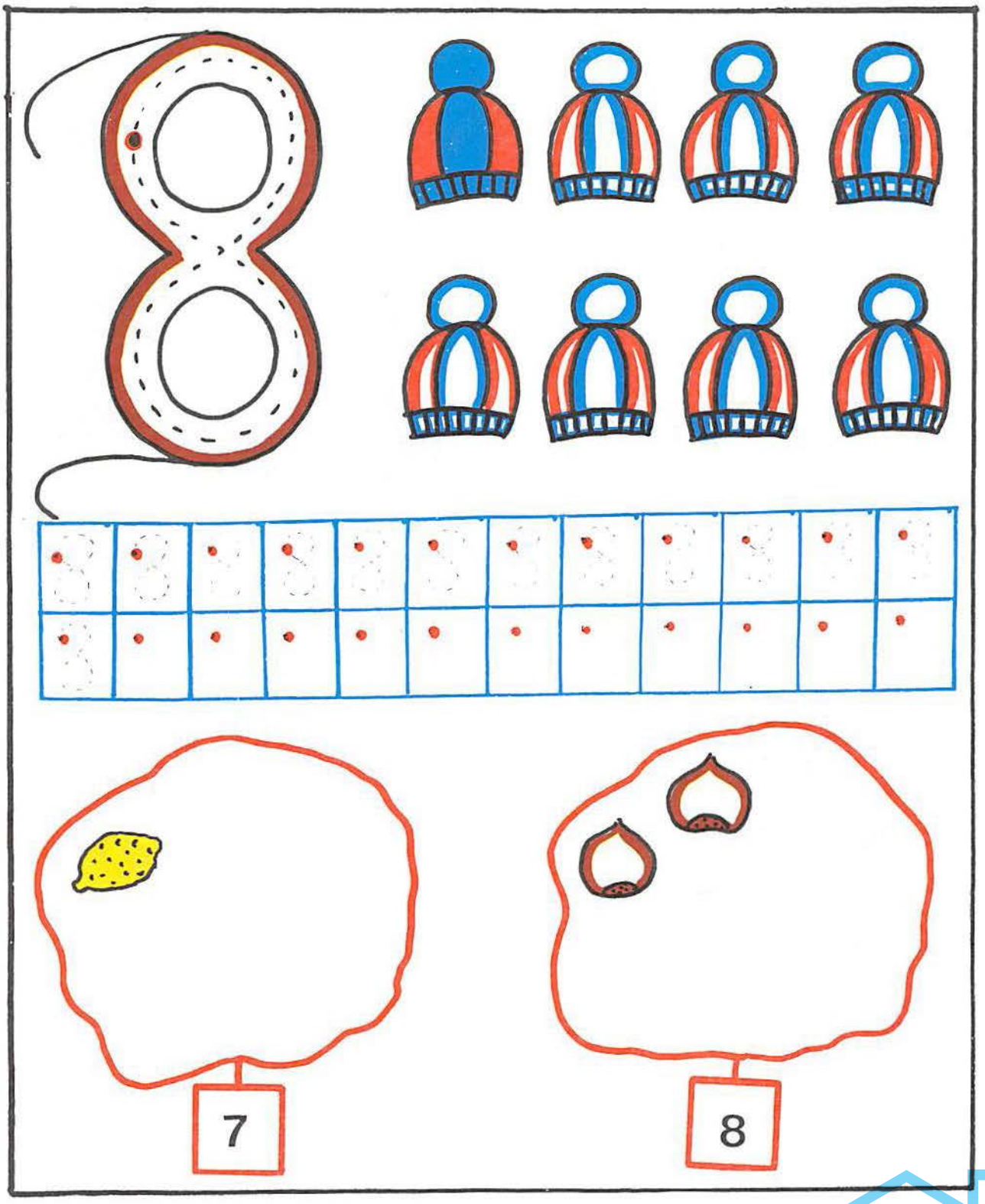

Cuenta los gorros tocándolos con el dedo. Marca el ocho empezando en el punto. Colorea. Completa.

LAMELA
CONTIGO EN CASA
LIBRE DISTRIBUCIÓN DURANTE EL CONFINAMIENTO
PROHIBIDA SU COMERCIALIZACIÓN Y VENTA

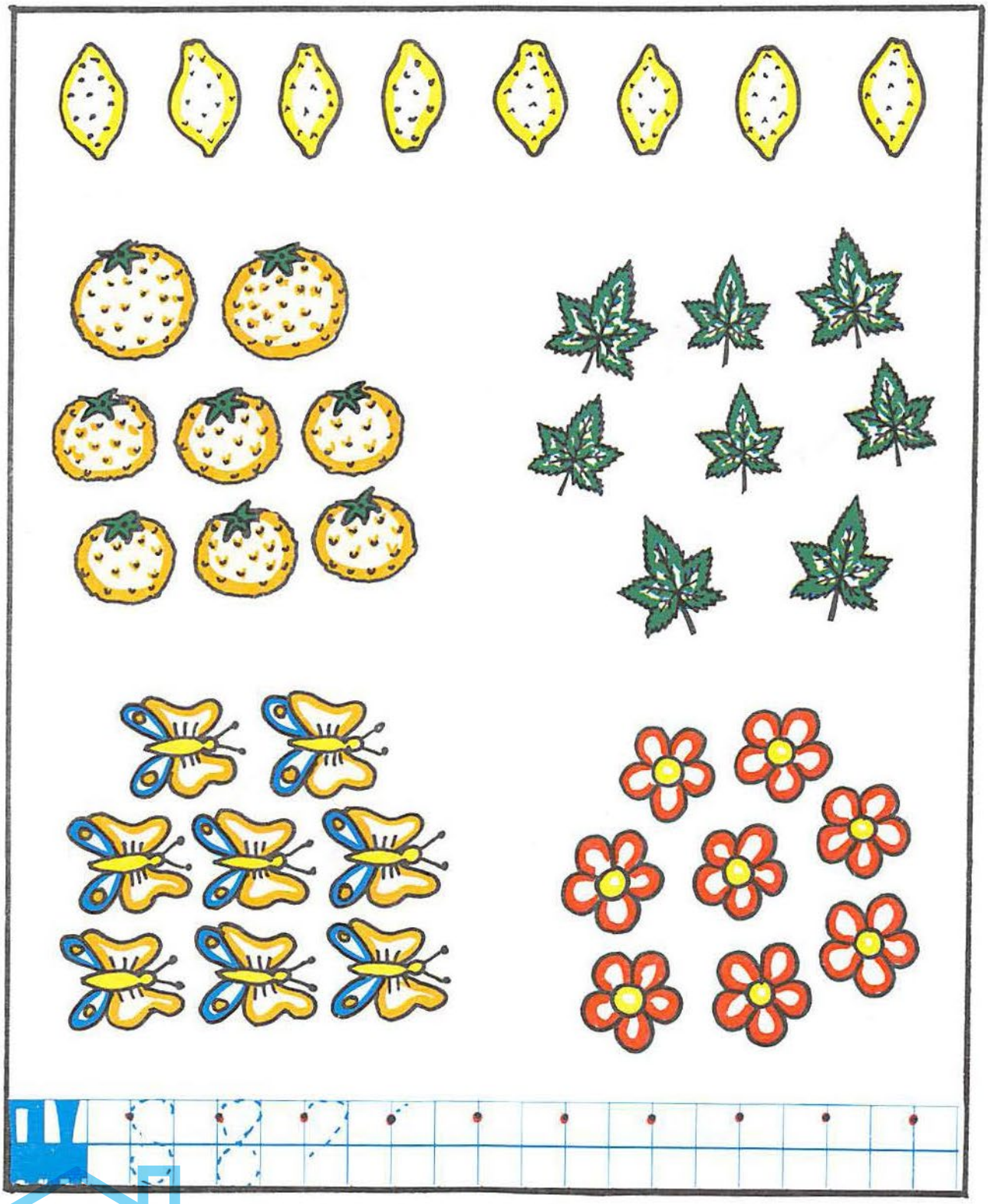

Cuenta ocho cosas iguales y rodéalas.
Escribe el número ocho empezando en el punto. Colorea.

LAMELA
CONTIGO EN CASA
LIBRE DISTRIBUCIÓN DURANTE EL CONFINAMIENTO
PROHIBIDA SU COMERCIALIZACIÓN Y VENTA

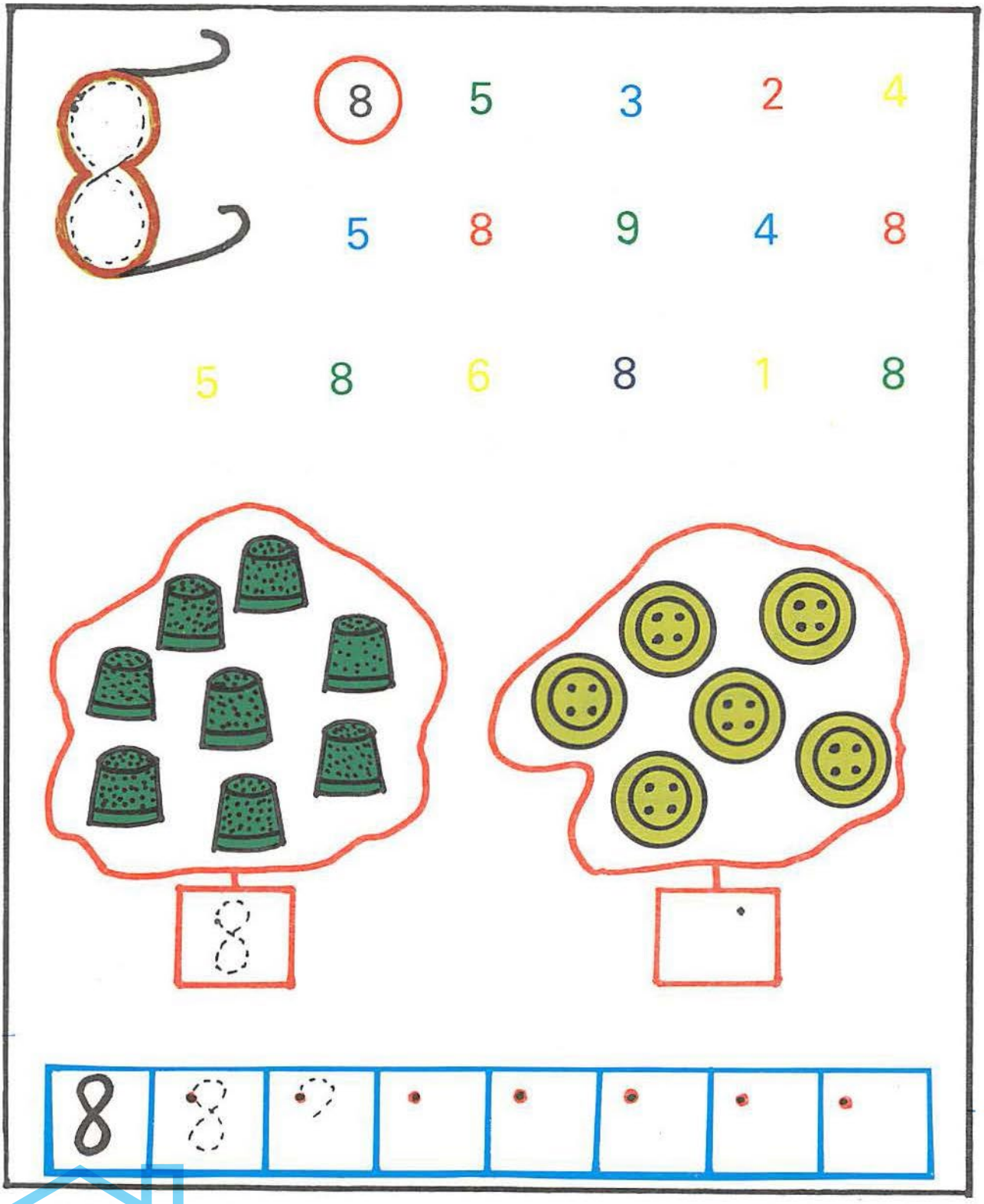

Sal de caza y rodea el número ocho. Anota en la etiqueta el número que corresponda.
Escribe el ocho empezando en el punto

LAMELA
CONTIGO EN CASA
LIBRE DISTRIBUCIÓN DURANTE EL CONFINAMIENTO
PROHIBIDA SU COMERCIALIZACIÓN Y VENTA

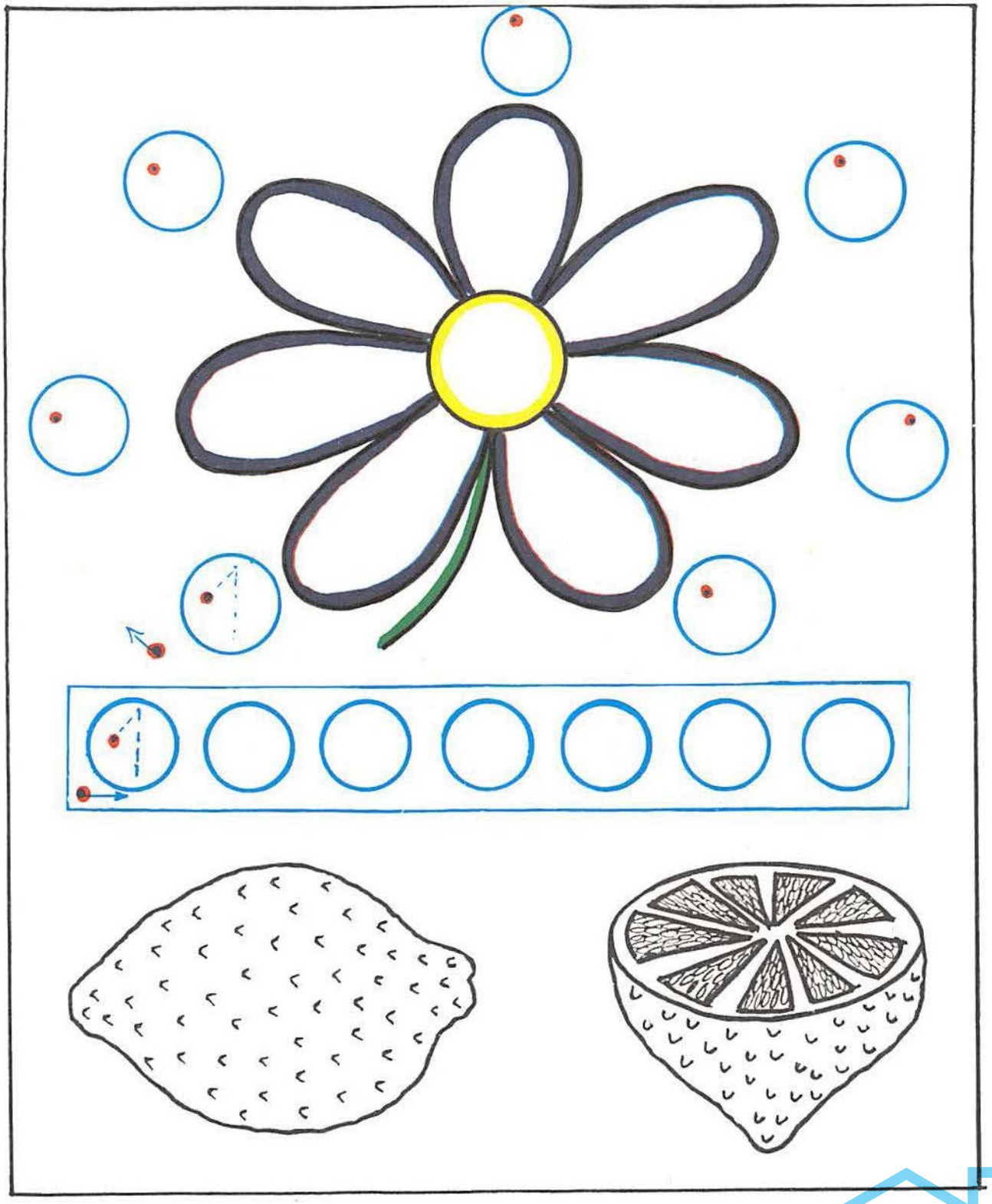

Numera los pétalos de la flor empezando en el punto y siguiendo la dirección de la flecha.
El limón que está entero es verde y el que está partido, amarillo.

LAMELA
CONTIGO EN CASA
LIBRE DISTRIBUCIÓN DURANTE EL CONFINAMIENTO
PROHIBIDA SU COMERCIALIZACIÓN Y VENTA

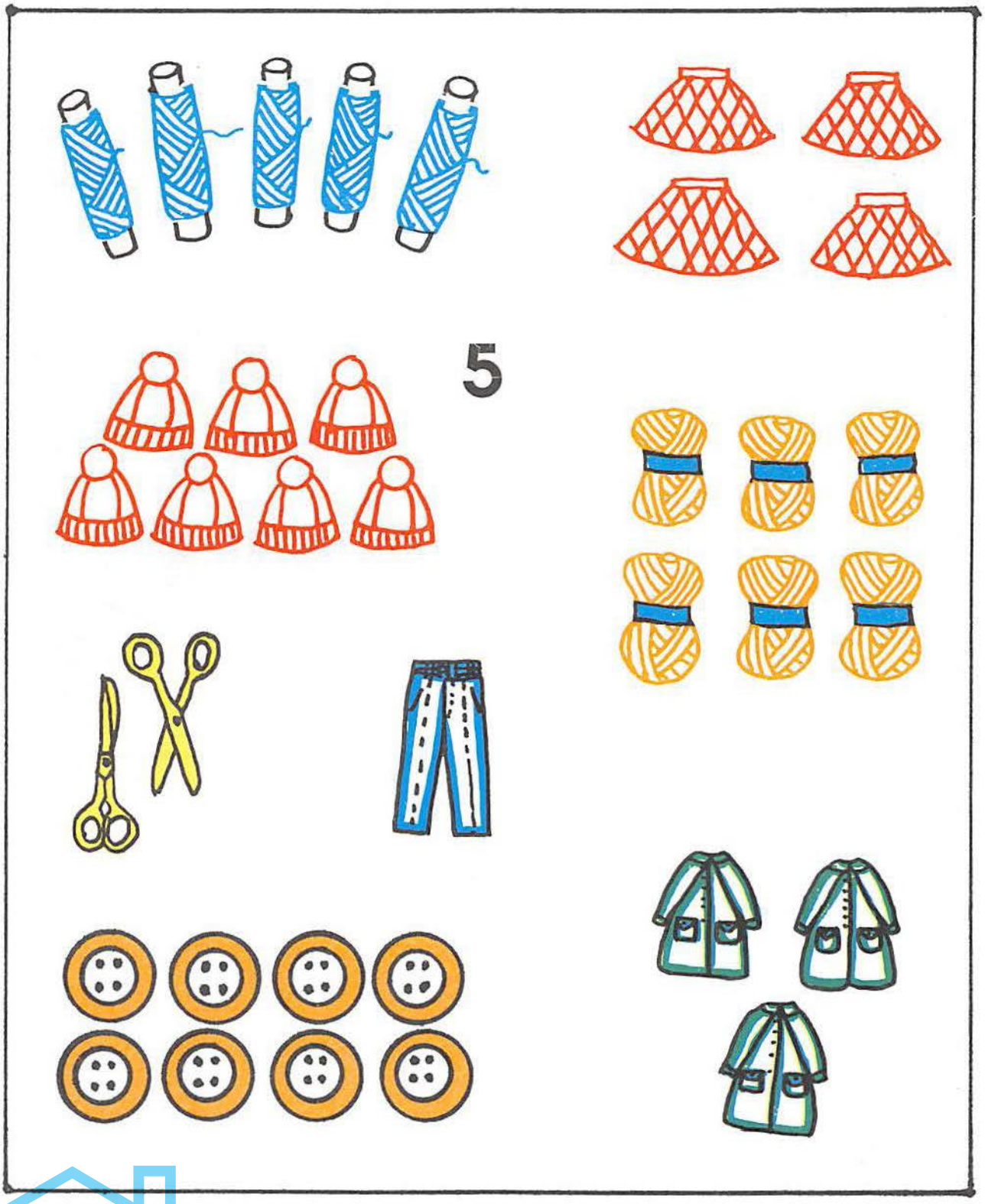

Repaso. Rodea las cosas iguales y coloca la etiqueta con el número que corresponda.

LAMELA
CONTIGO EN CASA
LIBRE DISTRIBUCIÓN DURANTE EL CONFINAMIENTO
PROHIBIDA SU COMERCIALIZACIÓN Y VENTA

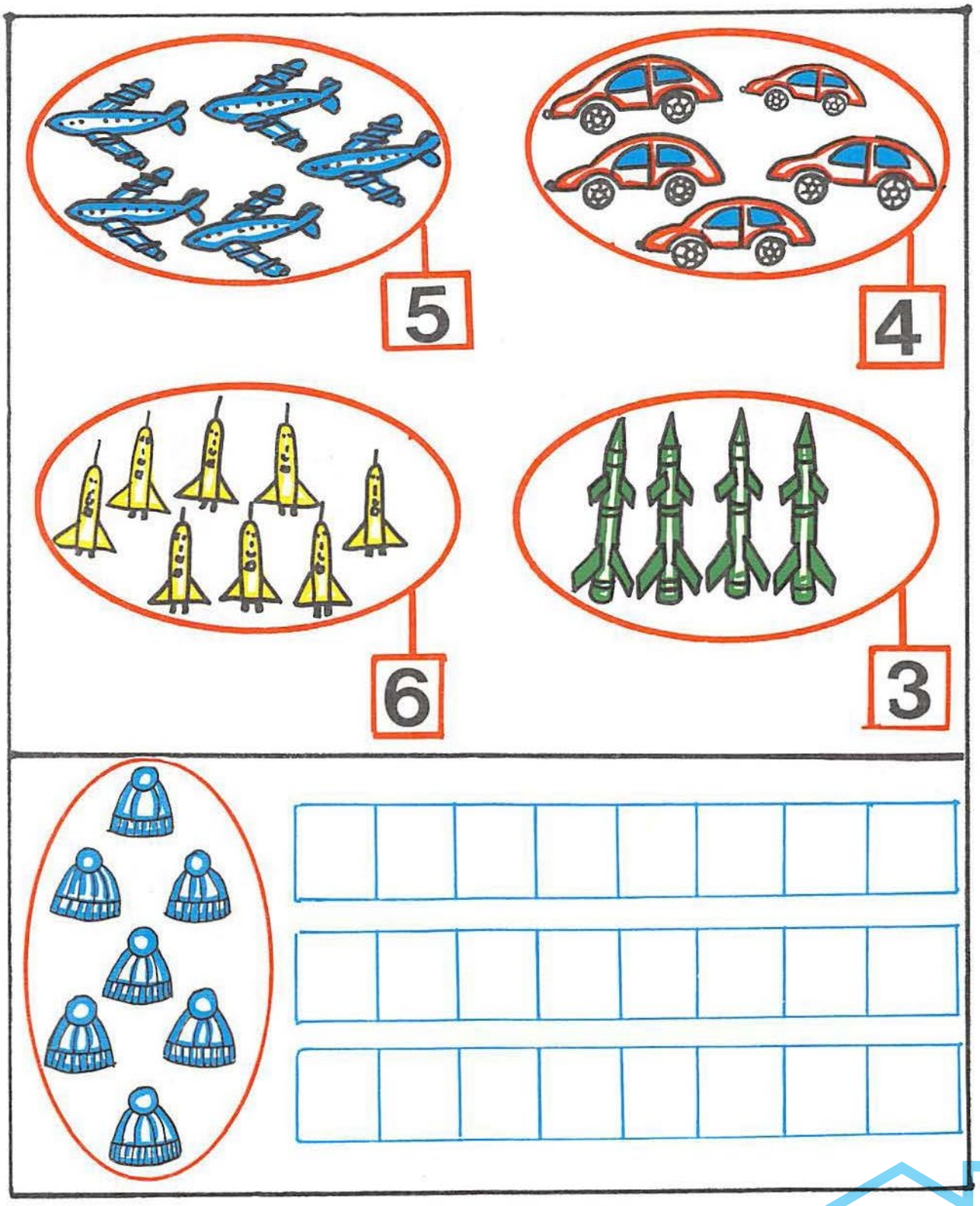

Cuéntalos y si sobra alguno táchalo. Colorea.
Cuenta los gorros y escribe el número que corresponda.

LAMELA
CONTIGO EN CASA
LIBRE DISTRIBUCIÓN DURANTE EL CONFINAMIENTO
PROHIBIDA SU COMERCIALIZACIÓN Y VENTA

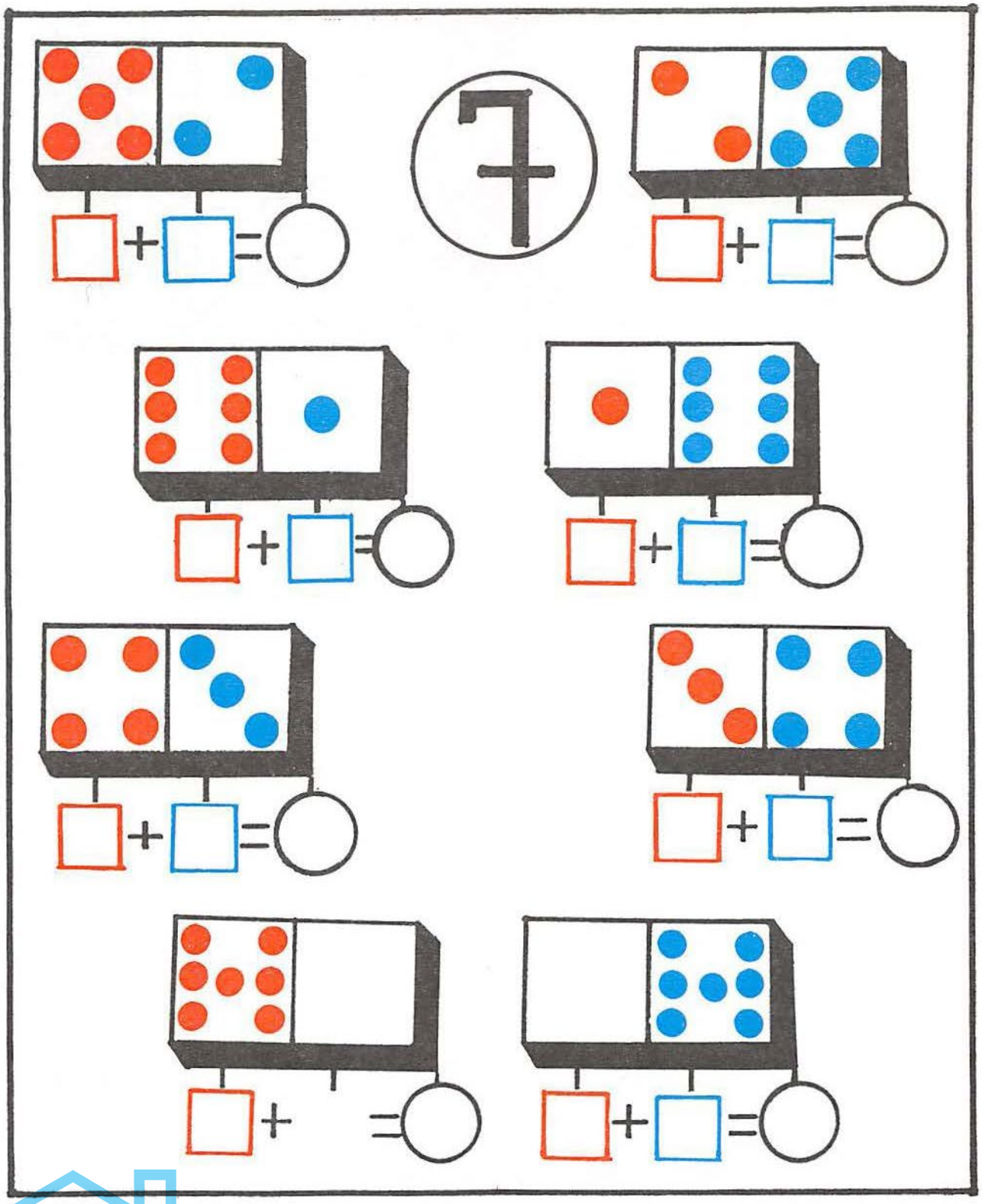

Anota el número de bolas rojas en el cuadro rojo, el de azules en el azul y el total en el círculo.
Si no hay ninguna pon cero.

LAMELA
CONTIGO EN CASA
LIBRE DISTRIBUCIÓN DURANTE EL CONFINAMIENTO
PROHIBIDA SU COMERCIALIZACIÓN Y VENTA

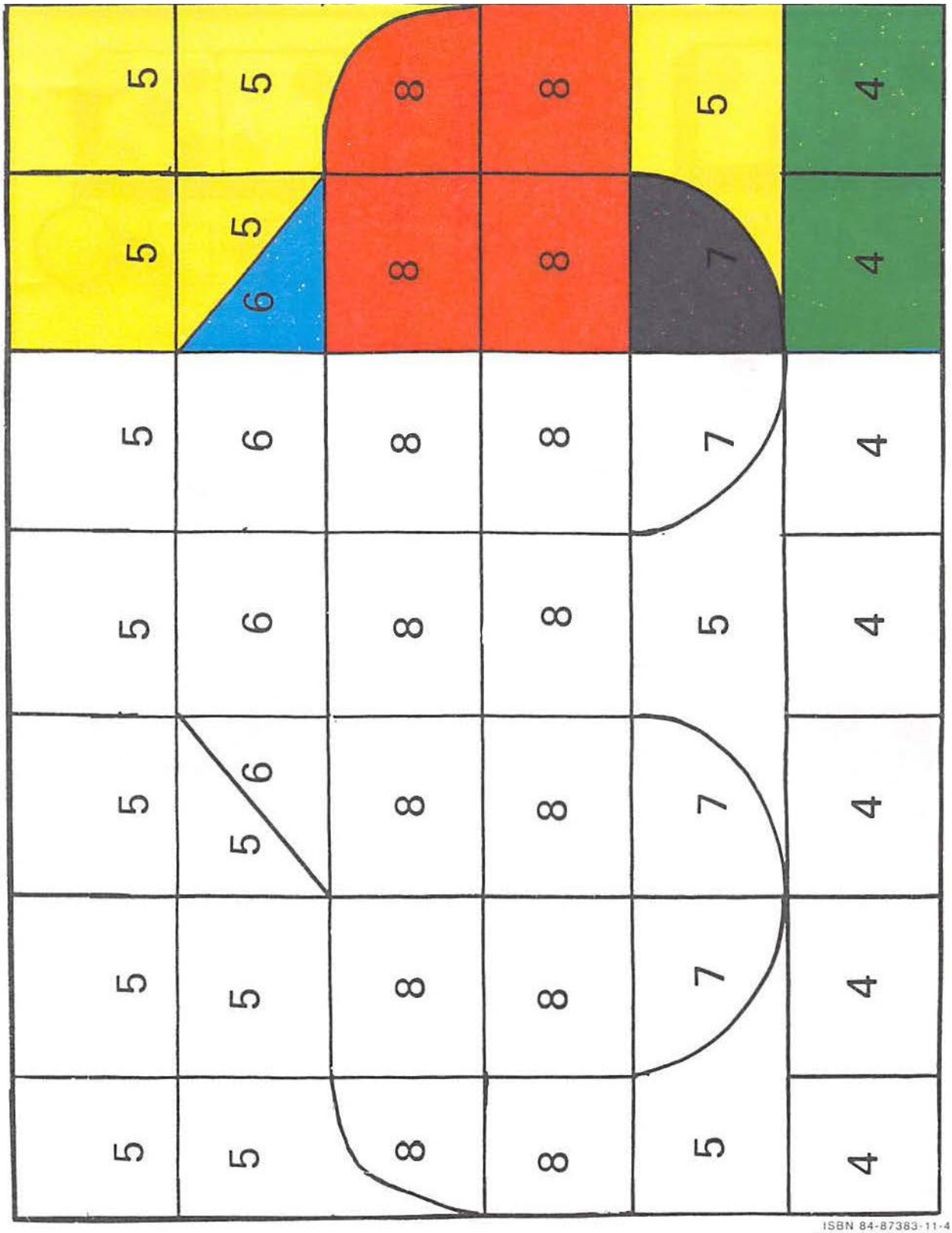

ISBN 84-87383-11-4

Colorea según te indico.

9 788487 383113

Teléfono de información sobre el método: 948. 645.516 / www.editorial-lamela.com
Departamento comercial y muestras: 941.894.955 / www.lamelalogistica.com